درس نوزدهم

زمین چه حرکت‌هایی دارد و نتایج این حرکت‌ها چیست؟

اِنَّ فِی اخْتِلٰافِ اللَّیْلِ وَ النَّهارِ وَ ما خَلَقَ اللّٰهُ فِی السَّمٰواتِ وَ الْأَرْضِ لَآیاتٍ لِقَوْمٍ یَتَّقُونَ

درآمد و شد شب و روز و آن‌چه خدا در آسمان‌ها و زمین آفریده است برای پرهیزگاران عبرت‌هاست.

سوره‌ی یونس ــ آیه‌ی ۶

حرکت وضعی زمین

زمین در هر ۲۴ ساعت، یک‌بار به دور محور خود می‌چرخد (**حرکت وضعی**). با این حرکت، نقاط مختلف زمین از مقابل خورشید عبور می‌کنند و شب و روز پدیدار می‌شود. علاوه بر این، در سطح کره‌ی زمین نیز اختلاف ساعت به‌وجود می‌آید.

حرکت انتقالی زمین

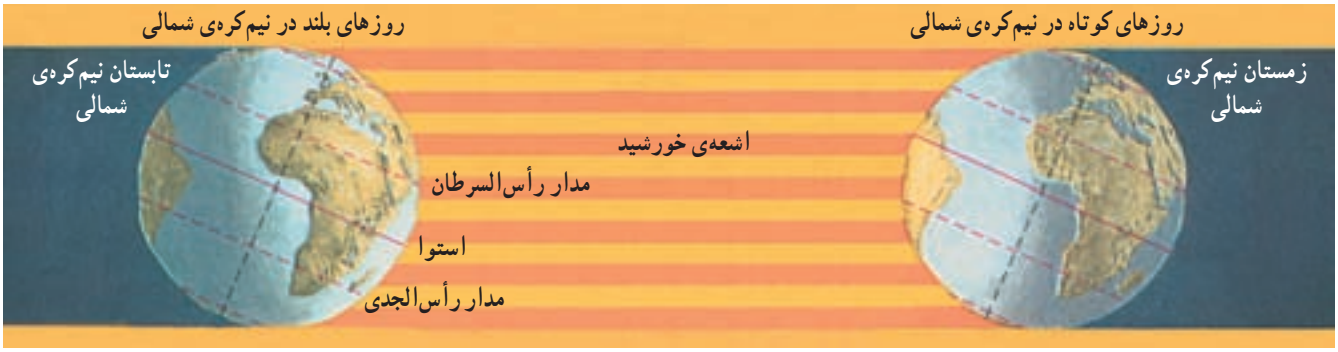

کره‌ی‌زمین علاوه بر حرکت وضعی، حرکت دیگری هم به دور خورشید دارد. این حرکت، مدت یک‌سال (یا ۳۶۵ روز و ۶ ساعت) طول می‌کشد و طی‌آن، زمین در مداری‌بیضی شکل (از غرب به شرق) به دور کره‌ی خورشید می‌گردد. این حرکت، **حرکت انتقالی زمین** نامیده می‌شود.

شکل ۱ ــ زمین با سرعت ۳۰ کیلومتر در ثانیه به دور خورشید می‌چرخد.

یکی از نتایج حرکت انتقالی به وجودآمدن سال شمسی است (۳۶۵ روز و ۶ ساعت) اما در ایران، تقویم‌نویسان یک‌سال را ۳۶۵ روز کامل در نظر می‌گیرند که شش ساعت از سال شمسی کمتر است. به این ترتیب، سال ۳۶۵ روزی را **سال رسمی** می‌نامند. برای جبران کمبود این شش ساعت، هر چهار سال یک‌بار، یک شبانه‌روز به روزهای سال رسمی اضافه می‌شود (۲۴ = ۶×۴ ساعت)؛ به این ترتیب که در پایان سال چهارم یک روز به اسفند ماه اضافه می‌کنند و این ماه نیز مثل سایر ماه‌های نیمه‌ی دوم سال، ۳۰ روزه می‌شود. سال ۳۶۶ روزی که به آن **سال کبیسه** می‌گویند، هر چهار سال یک‌بار اتفاق می‌افتد. از دیگر آثار حرکت انتقالی زمین، پیدایش فصل‌هاست.

فصل‌ها چگونه پدید می‌آیند؟

فصل تابستان با گرما از راه می‌رسد. در این فصل، روزها بلند است و در طول روز آفتاب به شدت می‌تابد اما کم‌کم هوا رو به خنکی می‌رود (پاییز) و فصل سرما و زمستان نزدیک می‌شود. در زمستان، به علت سردی هوا و بارش برف و باران از لباس‌های گرم استفاده می‌کنیم. در این فصل، روزها کوتاه‌اند؛ به طوری

که باید صبح زود ــ که هنوز هوا کاملاً روشن نشده است ــ برای رفتن به مدرسه آماده شویم. در زمستان، خورشید در طول روز گرمای چندانی ندارد و خیلی زود غروب می‌کند. شب‌ها هم بسیار طولانی و سردند.

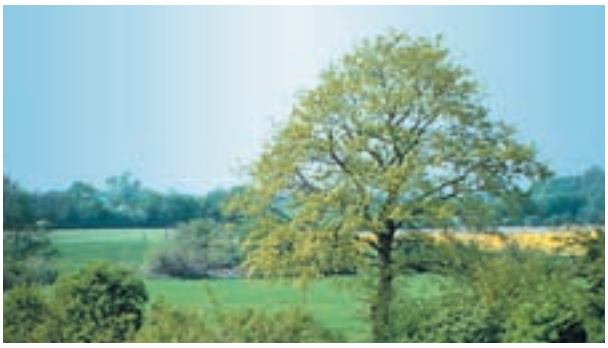

فصل بهار

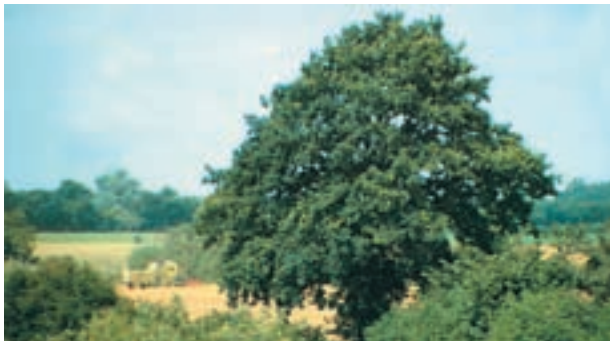

فصل تابستان

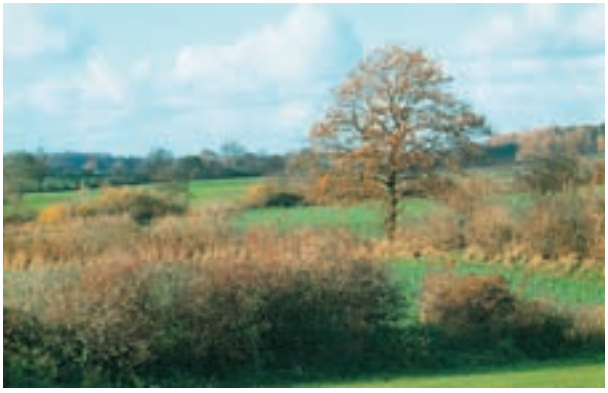

فصل پاییز

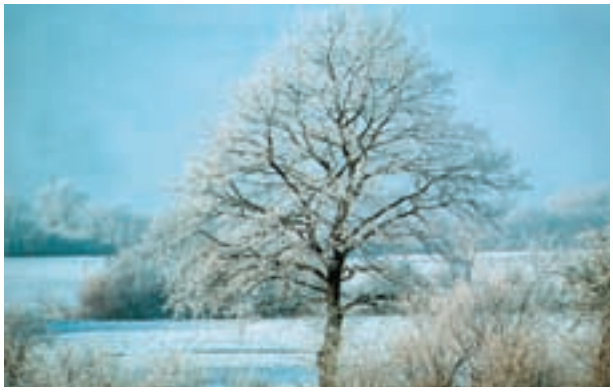

فصل زمستان

شکل ۲ــ یک چشم‌انداز در چهار فصل

با گذشت زمستان، دوباره طبیعت در فصل بهار جان می‌گیرد ؛ درختان سرسبز و پرشکوفه می‌شوند و هوا رو به گرم‌شدن می‌رود.

آیا تاکنون فکر کرده‌اید چرا این‌گونه است؟ چرا در فصل تابستان هوا گرم و در فصل زمستان، هوا سرد می‌شود؟ آیا همه‌ی مردم کره‌ی زمین، همزمان با ما فصل زمستان یا تابستان را احساس می‌کنند؟ این تغییر فصل‌ها بسیار زیبا هستند ؛ زیرا زندگی ما را از حالت یک‌نواخت و خسته کننده درمی‌آورند و ما را با شرایط گوناگون روبه‌رو می‌سازند.

آیا پیدایش فصل‌ها و تغییر دما به علت تغییر فاصله‌ی زمین از خورشید است؟

شاید شما هم دیده باشید که در روزهای تابستان، خورشید هنگام ظهر از بالای سر ما عبور می‌کند و تقریباً به حالت عمود برما می‌تابد ؛ در حالی که در روزهای زمستان، خورشید در طول روز چندان اوج نمی‌گیرد و در ارتفاع پایین، از شرق به غرب جابه‌جا می‌شود. در طول روزهای کوتاه فصل زمستان، آفتاب **به‌طور مایل** به ما می‌تابد. پس، علت اصلی گرم شدن زمین یا سردشدن آن در فصل‌های مختلف، تغییر زاویه‌ی تابش آفتاب است، نه فاصله‌ی زمین از خورشید.

در روزهای تابستان، براثر تابش مستقیم خورشید، زمین بیش‌تر گرم می‌شود و انرژی بیش‌تری نیز دریافت می‌کند. بروز گرما از سرد شدن هوا، ریزش برف و حتی باران جلوگیری می‌کند ؛ برعکس، در زمستان آفتاب مایل می‌تابد و نور خورشید هم کم‌فروغ‌تر به نظر می‌آید. در روزهای کوتاه زمستان، زمین انرژی زیادی از خورشید دریافت نمی‌کند و هوا هم گرم نمی‌شود. در هوای سرد، بخار آب موجود در جوّ به‌صورت دانه‌های برف ظاهر می‌شود.

فعالیت ۱ـ۱۹

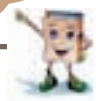

در کلاس با هم فکر کنید و پاسخ دهید.

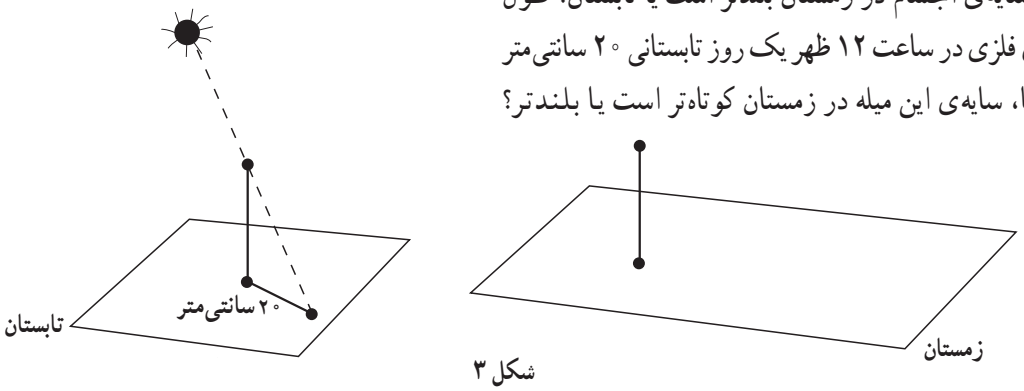

۱ــ طول سایه‌ی اجسام در زمستان بلندتر است یا تابستان؟ طول سایه‌ی یک میله‌ی فلزی در ساعت ۱۲ ظهر یک روز تابستانی ۲۰ سانتی‌متر است. به نظر شما، سایه‌ی این میله در زمستان کوتاه‌تر است یا بلندتر؟ چرا؟

شکل ۳

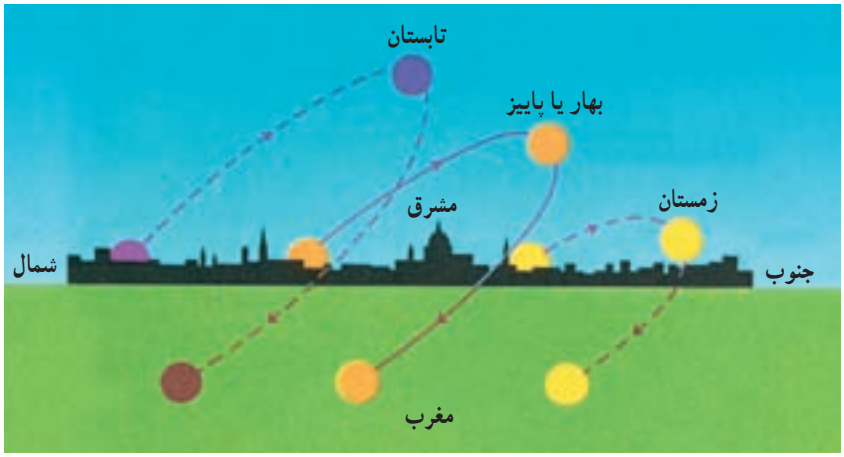

۲ــ به تصویر مقابل دقت کنید ؛ مسیر آفتاب در یک روز تابستانی و یک روز زمستانی مشخص شده است. درباره‌ی تفاوت این دو با یک‌دیگر بحث کنید.

شکل ۴ــ مسیر خورشید در آسمان در طول سال

چرا زاویه‌ی تابش آفتاب در طول سال تغییر می‌کند؟

ممکن است این سؤال برای شما پیش بیاید که چرا در تابستان، زاویه‌ی تابش خورشید به سرزمین ما تقریباً عمود است ولی در فصل زمستان مایل است؟ (هنگام ظهر)

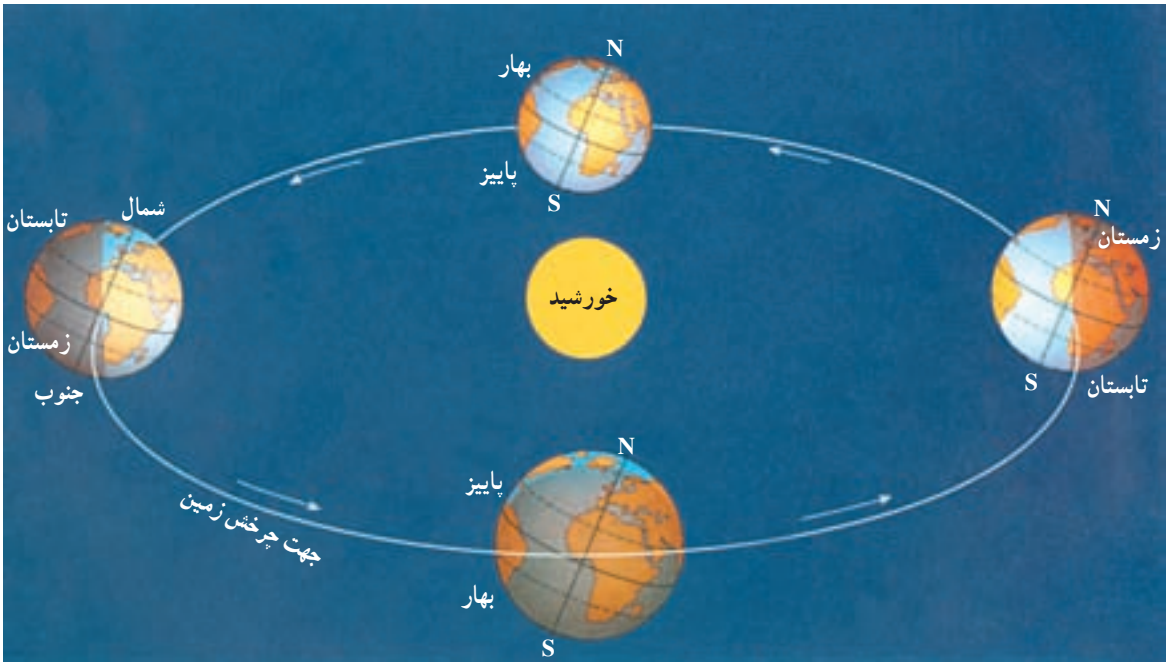

اگر به شکل ۵ دقت کنید، می‌بینید که محور شمالی ــ جنوبی زمین در زمان گردش آن به دور خورشید، کاملاً به حالت عمود و مستقیم نیست بلکه حدود ۲۳/۵ درجه انحراف دارد. زمین این انحراف را در طول یک دور گردش به دور خورشید حفظ می‌کند. با توجه به شکل ۵، زمانی که زمین در طرف راست خورشید قرار دارد، نیم‌کره‌ی جنوبی آن به علت همین انحراف جزئی (۲۳/۵ درجه) تابش‌های مستقیم و عمودی‌تری را از خورشید دریافت می‌کند و حدود شش ماه بعد، زمانی که زمین به سمت دیگرخورشید می‌رود، زاویه‌ی این تابش‌ها به نیم‌کره‌ی شمالی عمودی می‌شود ؛ بنابراین، در هر نیم‌کره با تغییر زاویه‌ی تابش خورشید، سطح زمین در طول سال به آرامی گرم یا سرد می‌شود. سپس، هوای اطراف آن رو به گرمی یا رو به سردی می‌رود و فصل‌ها تغییر می‌کنند. اکنون، دوباره به شکل ۵ توجه کنید ؛ آیا می‌توانید بگویید در همان زمانی که خورشید به طور عمودی به نیم‌کره‌ی‌شمالی می‌تابد، زاویه‌ی تابش آن به نیم‌کره‌ی جنوبی چگونه است؟ همان طور که حدس می‌زنید، در این حالت، نیم‌کره‌ی

جنوبی با دریافت تابش‌های مایل خورشید، فصل سرد زمستان را سپری می‌کند.
را می‌گذراند ؛ در حالی که نیم‌کره‌ی شمالی، فصل گرم تابستان

شکل ۵ــ فصل‌ها در نیم‌کره‌ها متفاوت‌اند (محلّ خورشید در وسط فرض شده است).

بیش‌تر بدانیم

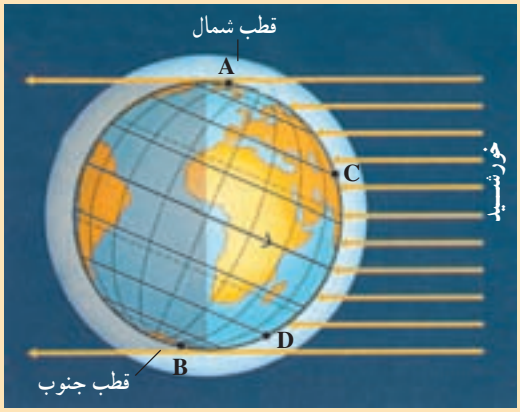

چرا در نقطه‌ی قطبی شمال و جنوب، ۶ ماه روز و ۶ ماه شب است؟ اگر به شکل زیر نگاه کنید، متوجه می‌شوید که نقطه‌ی A در نزدیکی قطب شمال، هر اندازه که زمین به دور خود بچرخد وارد بخش شب زمین نمی‌شود ؛ یعنی، خورشید در آن‌جا غروب نمی‌کند. حالا به نقطه‌ی B نگاه کنید که در نزدیکی قطب جنوب واقع است ؛ هر قدر زمین در این مرحله به دور خود بچرخد، نقطه‌ی B خورشید را نمی‌بیند و در یک شب طولانی به سر می‌برد اما ۶ ماه بعد که زمین به سمت دیگر مدار خود می‌رود، شرایط برعکس می‌شود. نقطه‌ی A و نواحی قطبی شمال، شب‌های طولانی را سپری می‌کند و قطب جنوب در روز به‌سر خواهد برد. اگر باز هم به شکل زیر دقت کنید، درمی‌یابید که طول روز و شب در نیم‌کره‌ی شمالی و جنوبی هم یکسان نیست. به نقطه‌ی D و C دقت کنید ؛ آیا این طور نیست؟

حالا بهتر متوجه می‌شوید که چرا طول روزها در تابستان و زمستان یکسان نیست.

فعالیت ۲ـ۱۹

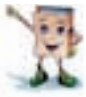

فعالیت گروهی

۱ــ با دقت در شکل زیر ؛ وضعیت فصل‌ها را در دو نیم‌کره (در مرحله ۳) بیان کنید.

۲ــ فصل‌ها در دو نیم‌کره، در مرحله‌ی ۱ و مرحله‌ی ۳ چه تفاوتی با هم دارند؟

۳ــ به نظر شما، وقتی زمین از مرحله‌ی ۱ به مرحله‌ی ۳ در حال حرکت است، در مرحله‌ی۲ (بین راه) در هر نیم‌کره با کدام فصل‌ها روبه‌رو می‌شود؟

فعالیت گروهی

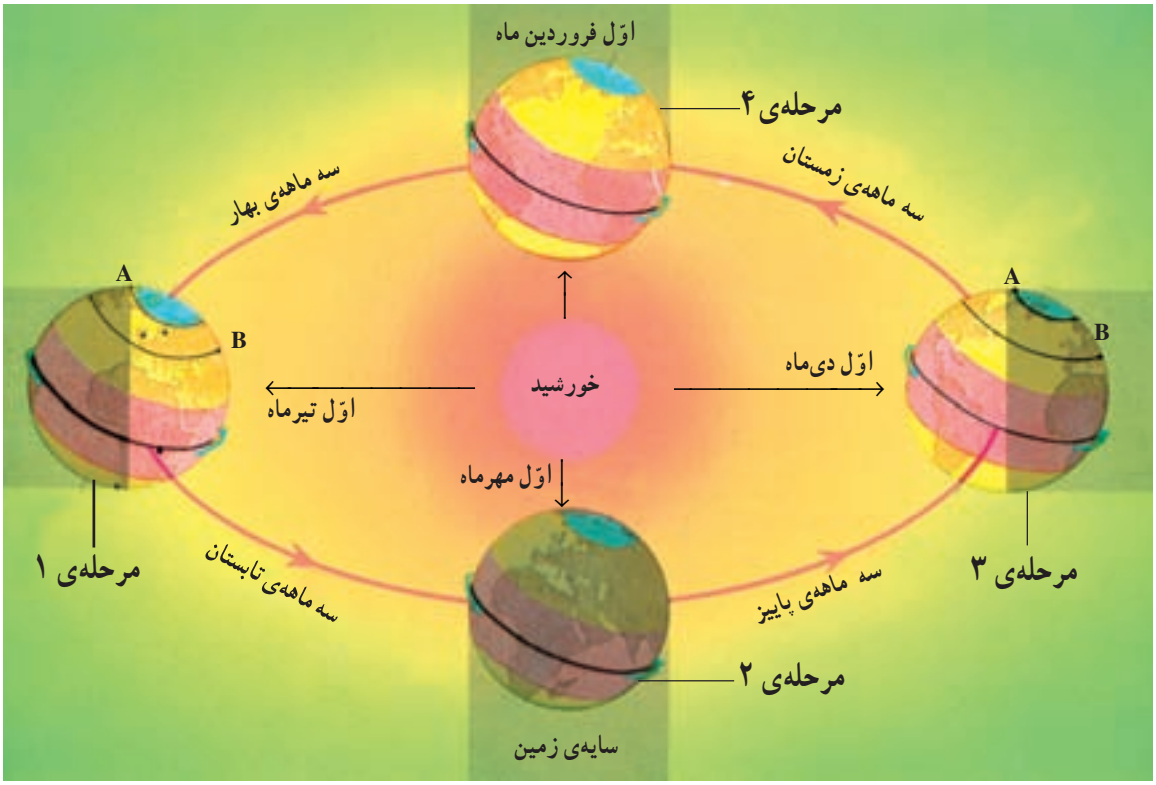

۱ــ در مرحله‌ی ۳، نقطه‌ی A روز است یا شب؟ آن را با مرحله‌ی ۱ مقایسه کنید.

۲ــ در مرحله‌ی ۱ در نیم‌کره‌ی شمالی، طول روز بیشتر است یا طول شب (نقطه‌ی B)؟

شکل ۶ــ در مراحل مختلف جابه‌جایی زمین به‌دور خورشید، طول روز و شب هم تغییر می‌کند.

فهرست کتاب‌های مناسب و مرتبط با محتوای درسی

ردیف	نام کتاب	مؤلف / مترجم	ناشر	سال انتشار
۱	زمین	ناهید صادقی ــ میبدی	کانون پرورش فکری کودکان و نوجوانان	۱۳۸۰
۲	جغرافیا ــ کتاب کار و فعالیت‌های تکمیلی برای دانش‌آموز سوم	منصور ملک‌عباسی	محراب قلم	۱۳۸۰
۳	جنگل‌های بارانی	امیرحسین بنکدار	کانون پرورش فکری کودکان و نوجوانان	۱۳۸۰
۴	قطب	امیرحسین بنکدار	کانون پرورش فکری کودکان و نوجوانان	۱۳۸۰
۵	اقیانوس‌ها	امیرحسین بنکدار	کانون پرورش فکری کودکان و نوجوانان	۱۳۸۰
۶	اطلس ستارگان و سیارات	حسین علیزاده غریب	سازمان جغرافیایی نیروهای مسلح	۱۳۸۰
۷	فرهنگ جغرافیایی	نازیلا بهمنی ــ سیاوش شایان	مدرسه	۱۳۸۰
۸	شناخت مبانی نجوم (۱)	منصور ملک‌عباسی	مدرسه	۱۳۸۰
۹	شناخت مبانی نجوم (۲)	حمیدرضا گیاهی	مدرسه	۱۳۸۰
۱۰	جغرافیا، کتاب کار و فعالیت‌های تکمیلی برای دانش‌آموزان سوم راهنمایی	دکتر مهدی چوبینه، کورش امیری‌نیا	مدرسه	۱۳۸۷
۱۱	۱۰۰نکته : اقیانوس‌ها	اولیور کلر ــ مجید عمیق	پیام آزادی	۱۳۸۷
۱۲	۱۰۰نکته : کره زمین	بلیندا کالاکر ــ مجید عمیق	پیام آزادی	۱۳۸۷
۱۳	هوای خوفناک	آنیتا کانری ــ مهرداد تویسرکانی	کتاب‌های بنفشه	۱۳۸۶
۱۴	گنجینه‌ی یادگیری جغرافیا سوم راهنمایی	دکترمهدی چوبینه‌ــکورش امیری‌نیا	مبتکران ــ پیشروان	۱۳۸۷
۱۵	اطلس عمومی ایران و جهان (سیاسی ــ طبیعی)	محمدرضا سحاب	مؤسسه جغرافیایی و کارتوگرافی سحاب	۱۳۸۷

فهرست

بخش اوّل

درس اوّل : برای آموختن جغرافیا از چه وسایلی استفاده می‌کنیم؟ ۱
درس دوم: چگونه از نقشه استفاده کنیم؟ ۱۰
درس سوم: آیا وسایل دیگری برای آموختن جغرافیا وجود دارد؟ ۱۳

بخش دوم

درس چهارم: ناهمواری‌ها چیستند و چگونه تغییر می‌کنند؟ ۲۲
درس پنجم: کوهستان‌ها چگونه به‌وجود می‌آیند؟ ۲۶
درس ششم: زمین ناآرام ۳۲

بخش سوم

درس هفتم: آب‌ها بر روی زمین چگونه عمل می‌کنند؟ ۳۸
درس هشتم: از رودها چه می‌دانید؟ ۴۰
درس نهم: چگونه آب‌ها چهره‌ی زمین را تغییر می‌دهند؟ ۴۳
درس دهم: ویژگی‌های اقیانوس‌ها و دریاها ۴۶

بخش چهارم

درس یازدهم: هوا در زندگی ما چه نقشی دارد؟ ۵۳
درس دوازدهم: انواع آب و هواها کدام‌اند؟ ۵۸

بخش پنجم

درس سیزدهم: از ویژگی‌های جمعیت کره‌ی زمین چه می‌دانید؟ (برای مطالعه) ۶۳
درس چهاردهم: جمعیت در کره‌ی زمین چگونه پراکنده شده است؟ ۶۸
درس پانزدهم: آیا با زندگی روستایی آشنایی دارید؟ ۷۳
درس شانزدهم: شهرها چگونه به‌وجود آمدند؟ ۷۶

بخش ششم

درس هفدهم: چرا به جهت‌یابی نیازمندیم؟ ۸۳
درس هجدهم: مدار و نصف‌النهار چه خطوطی‌اند؟ ۸۸
درس نوزدهم: زمین چه حرکت‌هایی دارد و نتایج این حرکت‌ها چیست؟ ۹۴