بخش دوم

ترسیم فنی

مقدمه

انسان در فضای زیست خود شش جهت اصلی چپ و راست، جلو و عقب و نیز بالا و پایین را ادراک می‌کند. این شش جهت در سه راستای عمود بر هم یعنی طول، عرض و ارتفاع خلاصه می‌شوند. بنابراین فضای زیست انسان سه بعدی است و همه پدیده‌های قابل مشاهده برای انسان دارای سه بعد طول، عرض و ارتفاع می‌باشند. حتی یک برگ نازک کاغذ که به نظر یک صفحه دو بعدی می‌آید دارای ارتفاعی بسیار بسیار اندک نسبت به دو بعد دیگرش است. انسان از دیرباز با درک این واقعیت که در فضای سه بعدی زیست می‌کند، ناگزیر شده است به شناخت و درک احجام روی آورد.

هندسهٔ فضایی حاصل تلاش انسان در جهت درک فضای سه بعدی است و شاخه‌ای از آن دانش با نام ترسیم فنی زبانی برای انتقال ایده‌های ذهنی او برای شکل‌دهی و ساخت انواع مصنوعات از اشیاء کوچک گرفته تا ساختمان‌ها و وسایل حمل و نقل غول پیکر است.

در این بخش که به چهار فصل تقسیم شده است با هدف تقویت قوه تجسم فضایی شما که لازمه ترسیم نقشه احجام می‌باشد و یادگیری زبان ترسیم فنی که اساس نقشه‌کشی معماری است مباحث زیر را پی می‌گیریم :

در اولین فصل این بخش یعنی فصل پنجم با نگاهی اجمالی به ویژگی احجام شناخته شده هندسی که در سال‌های گذشته با آنها آشنا شده‌اید، با چند وجهی‌های منتظم آشنا می‌شویم.

در فصل بعد طریقه ترسیم احجام در قالب تصاویر دو بعدی را خواهیم آموخت.

فصل بعدی یا فصل هفتم اختصاص به آموزش چگونگی ترسیم برش از احجام دارد و در فصل هشتم یعنی فصل آخر این بخش ترسیم احجام در قالب تصاویر سه بعدی آموزش داده خواهد شد.

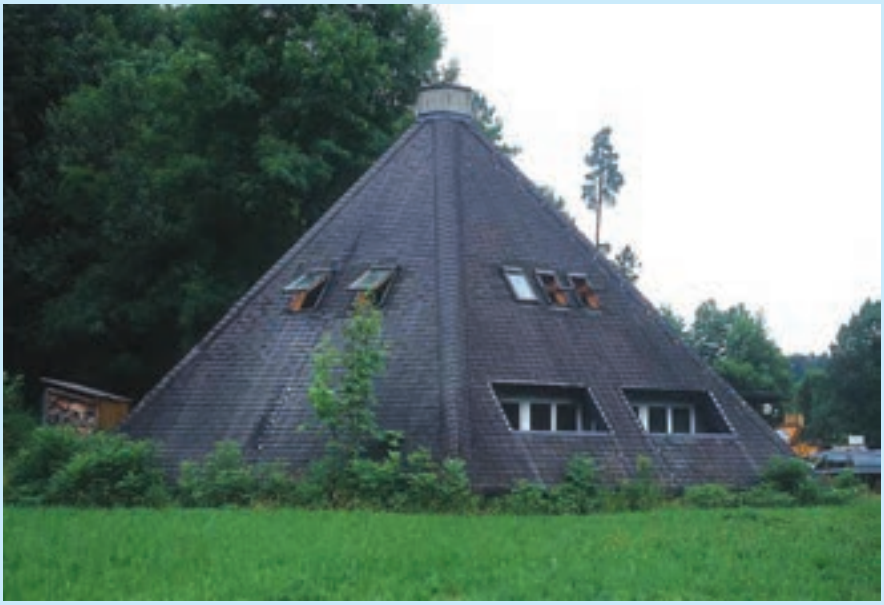

فصل پنجم

احجام هندسی

اهداف رفتاری : پس از پایان این فصل از هنرجو انتظار می‌رود :

ــ احجام ساده و ویژگی‌های آن را بشناسد.

ــ احجام افلاطونی چند وجهی‌های منتظم را نام ببرد.

ــ با ترسیم پلان گسترده احجام افلاطونی آنها را بسازد.

در سال‌های گذشته با احجام ساده هندسی آشنا شده‌اید. مکعب، مکعب مستطیل، منشور، استوانه، هرم، مخروط و کره را می‌شناسید. فضاهای معماری ترکیبی از احجام مختلف‌اند همچنان که در تصاویر می‌بینید، در طول تاریخ و تقریباً در همهٔ فرهنگ‌ها بشر در طراحی و ساخت عناصر و فضاهای معماری از احجام یاد شده در بالا استفاده کرده است. به عنوان مقدمه‌ای جهت یادگیری چگونگی ترسیم احجام سه بعدی و با هدف درک بهتری از احجام ساده یادآوری آنچه در سال‌های گذشته دربارهٔ این احجام خوانده‌اید خالی از فایده نیست.

چند وجهی‌های تعریف شده (احجام ساده)

یادآوری

بخشی از فضا که از همه طرف به صفحه محدود می‌شود شکلی پدید می‌آورد که چند وجهی نامیده می‌شود. احجام ساده عبارت‌اند از : مکعب، مکعب مستطیل، منشور، استوانه، هرم، مخروط و کره.

منشور، مکعب مستطیل و مکعب

اگر به خاطر داشته باشید در سال‌های گذشته منشور چنین تعریف شده بود :

منشور یک چند وجهی است که دو وجه آن همنهشت (مساوی) بوده و در دو صفحه موازی قرار گیرند و وجه‌های دیگر آن متوازی‌الاضلاع باشند.

در سال گذشته هم‌چنین با انواع مختلف منشور آشنا شدید آیا تعریف منشور مایل و قائم را به یاد دارید؟

می‌دانید که مکعب مستطیل در واقع یک منشور چهار ضلعی قائم است و مکعب یک مکعب مستطیل که طول یال‌های آن با هم برابرند. به عبارت دیگر هم‌چنان‌که در چهار ضلعی‌ها مستطیل، لوزی و مربع در واقع یک متوازی‌الاضلاع با ویژگی‌های خاص هستند مکعب مستطیل ومکعب نیز نوعی منشور با ویژگی‌های خاص می‌باشند.

به همین ترتیب می‌دانید منشورهای خاص منشورهایی هستند که قاعده آنها چند ضلعی منتظم است.

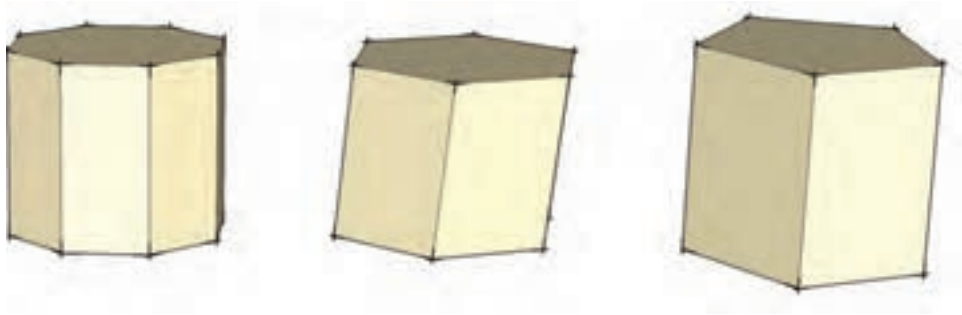

در شکل ۱ــ۵ به انواع منشور توجه کنید!

شکل ۱ــ۵

از منشور تا استوانه

استوانه شکلی فضایی مشابه منشور است که قاعده‌های آن به جای چند ضلعی دایره است.

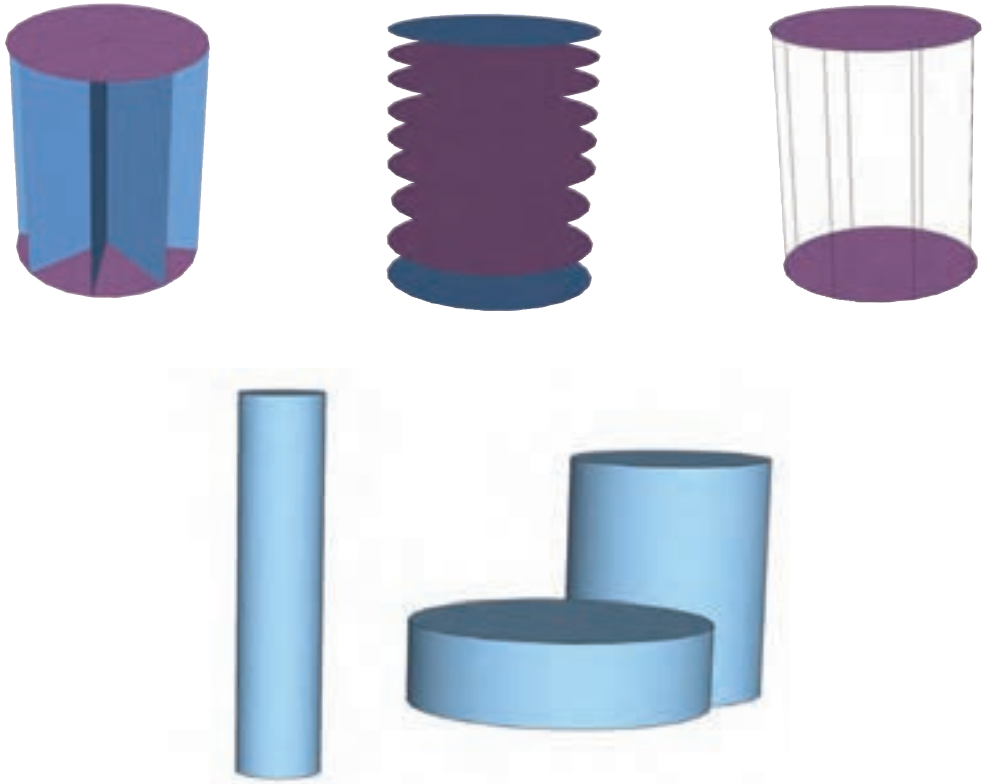

حتماً به یاد می‌آورید که استوانه نیز مانند منشور به دو نوع کلی قائم و مایل تقسیم می‌شود. در شکل ۲ــ۵ به انواع استوانه توجه کنید.

آیا می‌توانید با نگاهی به این شکل‌ها تعاریف جدیدی از استوانه بکنید.

مثلاً می‌توان گفت اگر پاره‌خطی که دو سر آن بر دو دایره مساوی و موازی تکیه داده است در محیط دایره حرکت کند یک استوانه را شکل داده است؟

شکل ۲ــ۵

هرم

هرم یک چند وجهی است که همهٔ وجه‌های آن جز یکی در یک رأس مشترک‌اند.

وجهی از هرم که رأس هرم در آن قرار ندارد، قاعدهٔ هرم و وجه‌های دیگر وجه‌های جانبی نامیده می‌شوند.

قاعده هرم می‌تواند هر چند ضلعی باشد، اما وجه‌های جانبی آن همواره مثلثی شکل هستند.

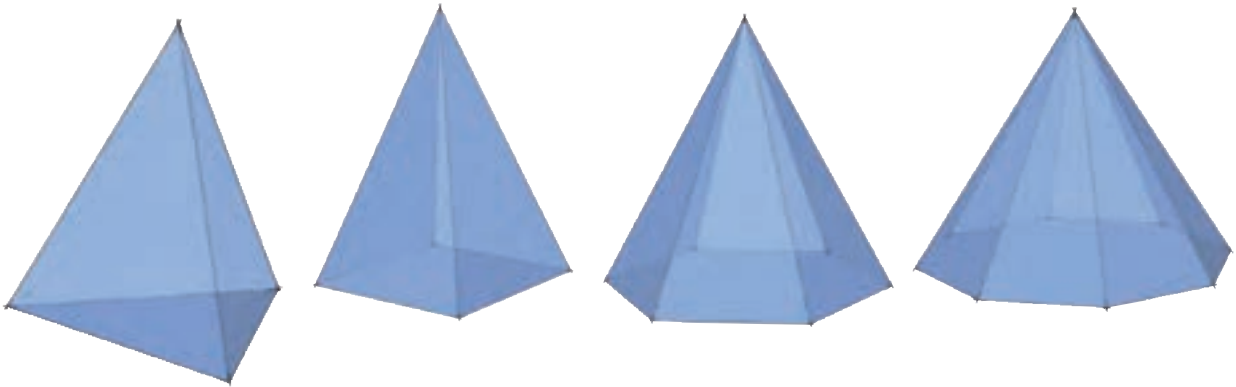

اگر قاعده یک هرم چند ضلعی منتظم باشد و پای ارتفاع آن بر مرکز قاعده منطبق باشد هرم را منتظم می‌نامند (شکل ۳ــ۵).

شکل ۳ــ۵

از هرم تا مخروط

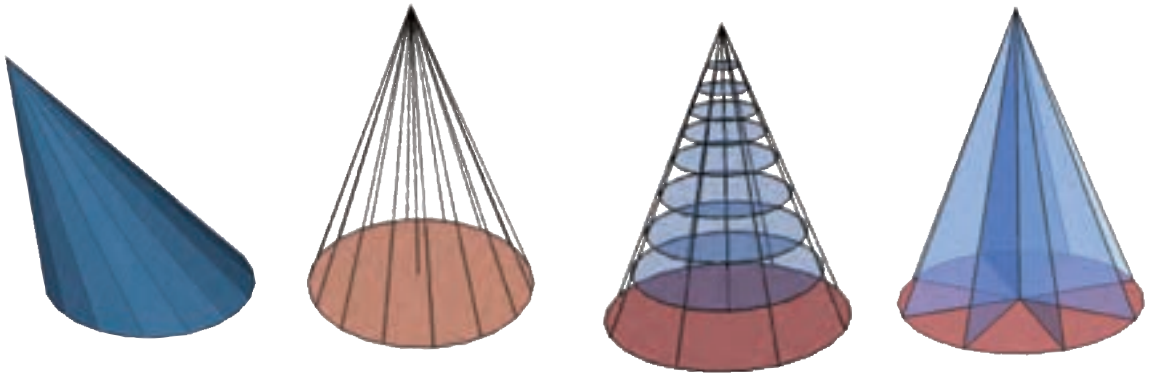

به یاد دارید که اگر قاعده هرم به جای چند ضلعی یک دایره باشد، هرم تبدیل به مخروط می‌شود. مخروط هم مانند استوانه به دو نوع مایل و قائم تقسیم می‌شود.

شکل ۴ــ۵

کره

سال گذشته کره این‌گونه تعریف شد : مجموعه نقاطی از فضا که از یک نقطه ثابت به یک فاصله باشند.

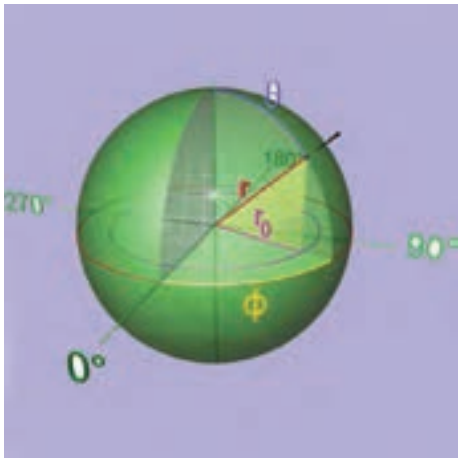

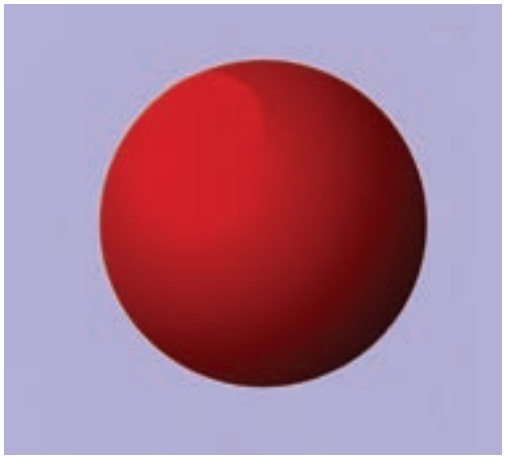

توجه دارید که اگر چه استوانه و مخروط هر دو دارای سطح منحنی هستند اما قاعده‌های آنها مستوی است، ولی کره حجمی تماماً منحنی است و در میان احجام هندسی حجمی بسیار خاص و یکتا است. همچون دایره که در بین اشکال هندسی جایگاه ویژه‌ای دارد (شکل ۵ــ۵).

شکل ۵ــ۵ ــ کره

یک ویژگی مهم کره این است که فقط با یک خصوصیت و آن هم فاصله ثابت همه نقاط آن از یک نقطه ثابت تعریف می‌شود. این خصوصیت باعث می‌شود که همه حجم‌های کروی شکل عالم مشابه هم باشند و تنها تفاوت آنها در اندازه‌هایشان باشد.

آیا درمیان حجم‌های تعریف شده در بالا حجم دیگری هم می‌شناسید که همواره یک حجم مشخص را بیان کند؟

صحیح است مکعب نیز چنین حجمی است. بدان معنا که همه مکعب‌های عالم کاملاً مشابه هم هستند.

حجم‌های دیگر چه؟

چند نوع منشور می‌توانید تصور کنید؟ هرم و مخروط و استوانه چطور؟

تجربه کنیم

هر هنرجو یکی از چهار حجم منشور، هرم، استوانه و مخروط را انتخاب کند و تلاش کند ماکت چند نمونه متنوع از آن را بسازد. تنوع حجم‌ها می‌تواند در قائم یا مایل بودن آنها، در مورد منشور و هرم در تنوع اضلاع قاعده آنها و تناسبات ارتفاع و اضلاع قاعده و در مورد مخروط و استوانه در مورد تناسبات شعاع قاعده و ارتفاع آن‌ها باشد.

دقت شما در ساخت دقیق، ظریف و تمیز احجام و خلاقیتی که در شیوهٔ ساخت آنها با راهنمایی معلم خود به کار می‌برید منجر به تولید تعداد زیادی حجم زیبا می‌شود که می‌تواند زینت بخش کارگاه شما باشد.

احجام افلاطونی

احجام افلاطونی احجام منتظمی هستند که همهٔ اضلاع و زوایای آنها با هم برابر است. یا از تعدادی وجه تشکیل یافته‌اند که همهٔ آنها با هم برابرند.

بر خلاف چند ضلعی‌های منتظم که تعداد آنها بی‌شمار است، چند وجهی‌های منتظم محدوداند. آیا شما حجم منتظمی می‌شناسید که همهٔ یال‌ها و وجه‌های آن با هم برابر باشد؟

درست است مکعب یکی از آنها است.

چند وجهی‌های منتظم که به احجام افلاطونی موسومند عبارت‌اند از :

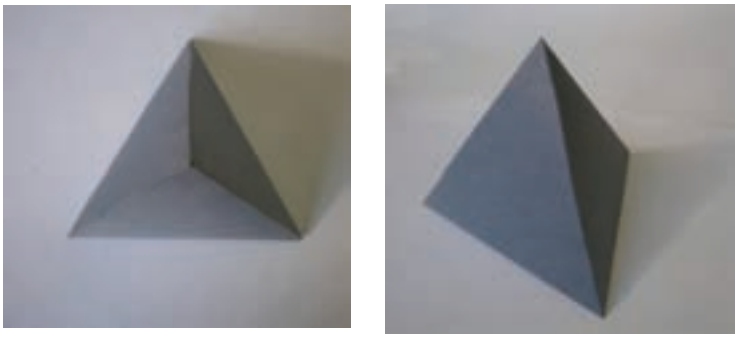

چهار وجهی منتظم یا هرم مثلث القاعده منتظم که از چهار مثلث متساوی‌الاضلاع یا سه ضلعی منتظم تشکیل شده است.

شکل ۶ــ۵

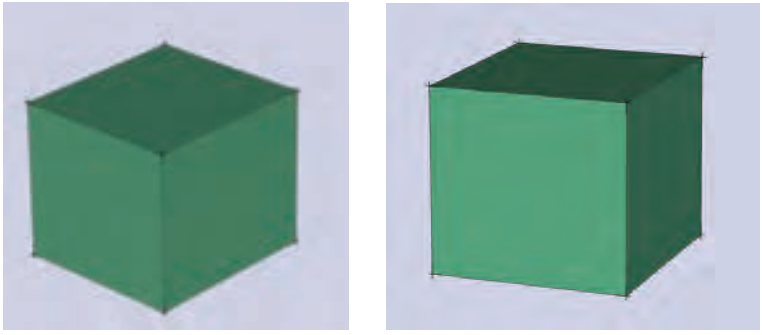

شش وجهی منتظم یا مکعب که از شش مربع تشکیل شده است.

شکل ۷ــ۵

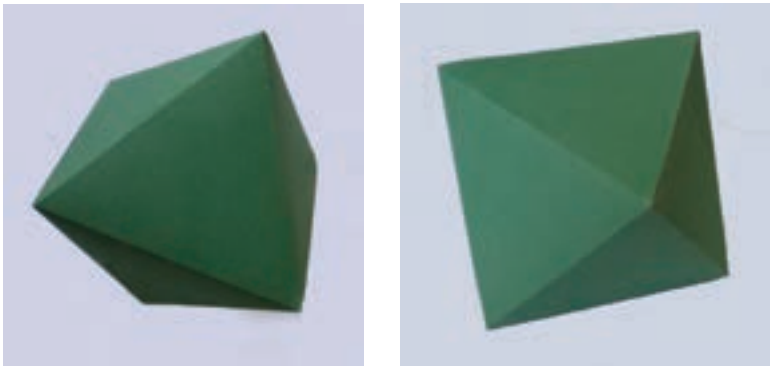

هشت وجهی منتظم که از هشت مثلث متساوی‌الاضلاع شکل گرفته است.

شکل ۸ ــ۵

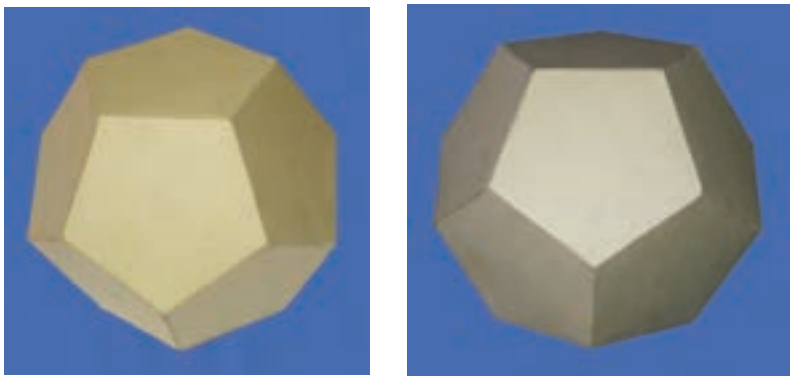

دوازده وجهی منتظم که از دوازده پنج ضلعی منتظم تشکیل شده است.

شکل ۹ــ۵

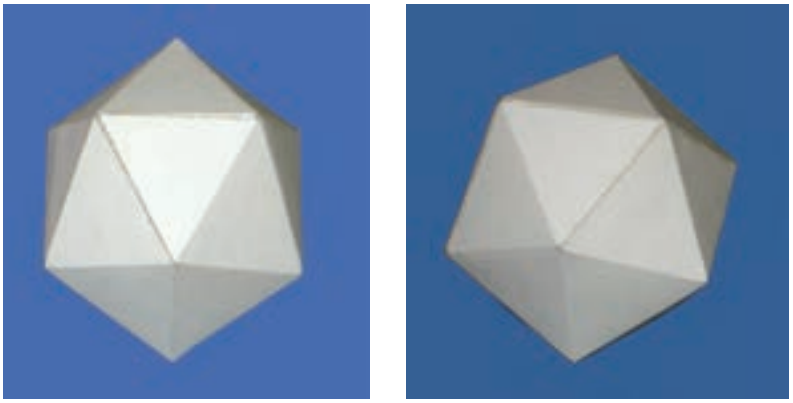

بیست وجهی منتظم که از بیست مثلث متساوی‌الاضلاع شکل گرفته است.

شکل ۱۰ــ۵

ملاحظه می‌کنید که سه تا از چند وجهی‌های منتظم از سه‌ضلعی منتظم تشکیل شده‌اند و دو دیگر از چهار ضلعی منتظم و پنج ضلعی منتظم.

اگر دقت کرده باشید مکعب همان حجم استثنایی که در کنار کره دارای ویژگی خاصی است و همهٔ انواع آن مشابه هم می‌باشند، در میان احجام افلاطونی قرار دارد. در واقع احجام افلاطونی هم یگانه و منحصر به فرد می‌باشند.

تمرین : یکی از احجام افلاطونی را انتخاب کنید و با راهنمایی معلم خود آن را بسازید. لازم است اول گسترده احجام را با دقت هر چه تمام‌تر ترسیم کنید.

توجه داشته باشید که در مورد دوازده و بیست وجهی ضلع کوچکتری انتخاب شود تا حجم ساخته شده اندازه متوسط و مناسبی داشته باشد. در شکل‌های ۱۱ــ۵ تا ۱۵ــ۵ گسترده احجام را می‌بینید.

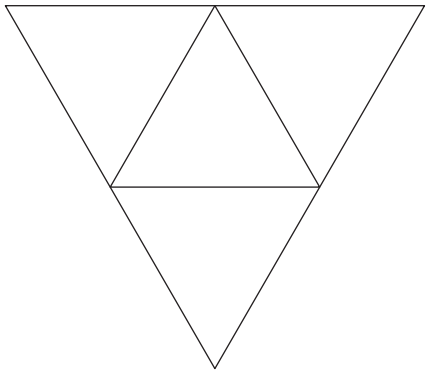

شکل ۱۱ــ۵

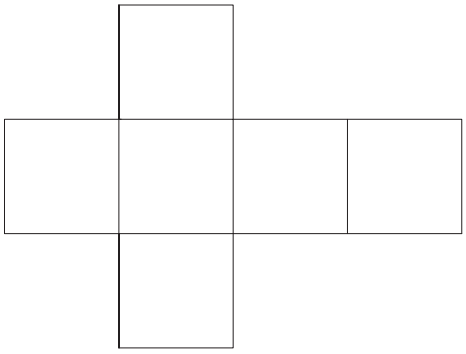

شکل ۱۲ــ۵

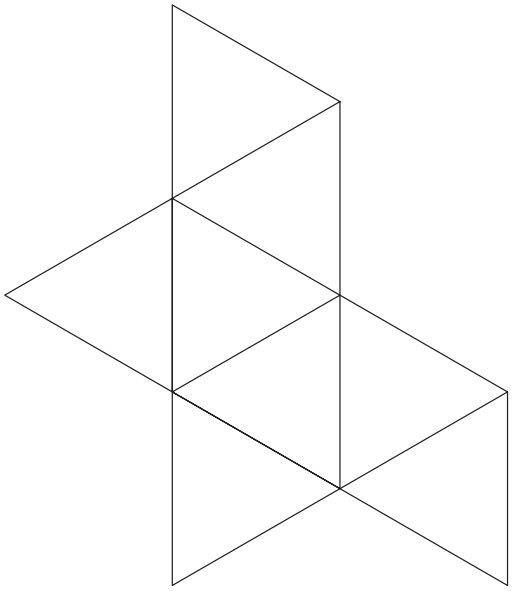

شکل ۱۳ــ۵

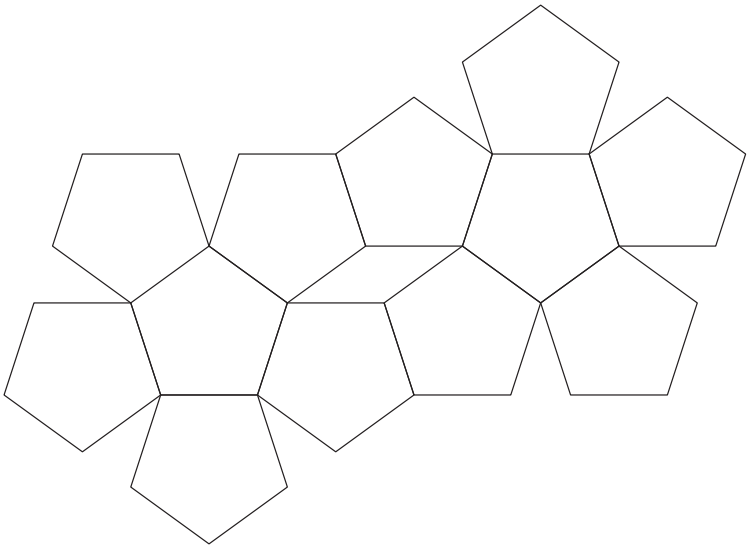

شکل ۱۴ــ۵

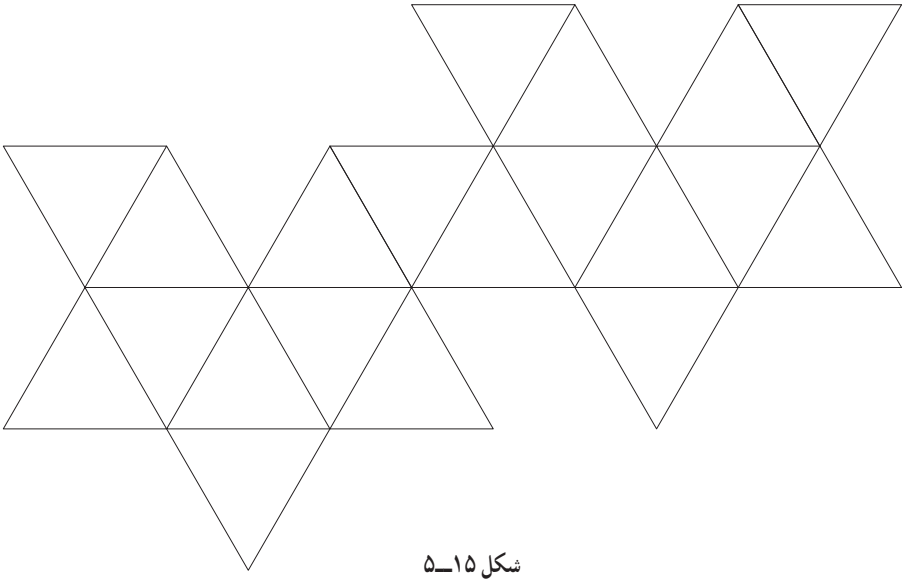

شکل ۱۵ــ۵

فصل ششم

تصاویر دو بعدی

اهداف رفتاری : پس از پایان این فصل از هنرجو انتظار می‌رود :

ــ تصاویر دو بعدی را تعریف کند.

ــ تصویر نقطه را در دستگاه تصاویر دو بعدی ترسیم نماید.

ــ تصویر خط را در دستگاه تصاویر دو بعدی ترسیم کند.

ــ تصویر صفحه را در دستگاه تصاویر دو بعدی ترسیم کند.

ــ تصاویر احجام سادهٔ هندسی را در دستگاه تصاویر دو بعدی ترسیم کند.

ــ تصاویر احجام مرکب هندسی را در دستگاه تصاویر دو بعدی رسم نماید.

می‌دانیم فضای پیرامون ما، سه بعدی است. این سه بعد عبارت‌اند از : طول، عرض و ارتفاع

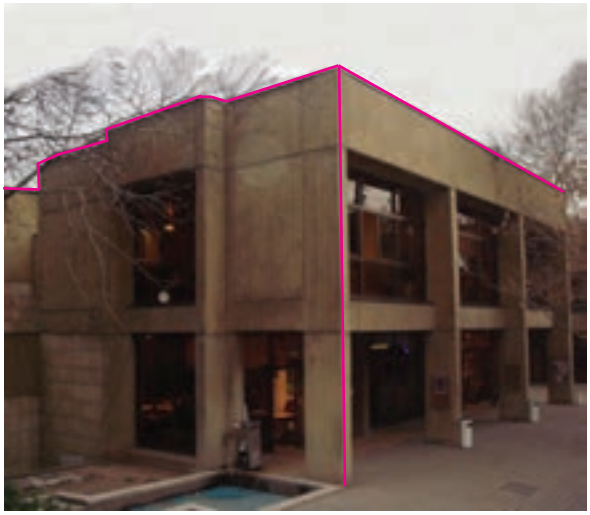

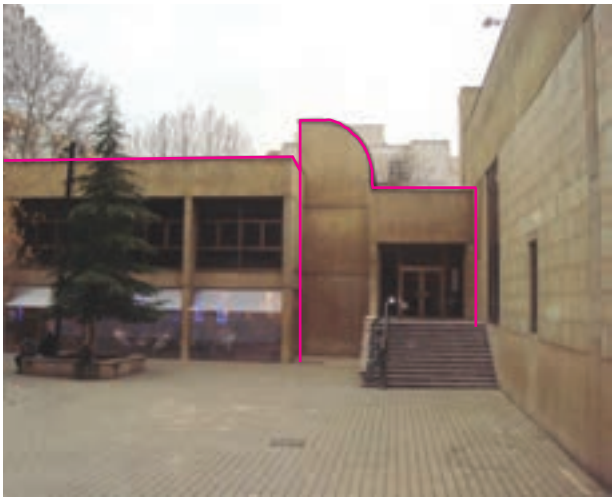

هنگامی که به اجسام مختلف نگاه می‌کنیم اغلب اوقات می‌توانیم سه بعد را در آنها تشخیص دهیم. به تصاویر ۱ــ۶ نگاه کنید سه بعد طول و عرض و ارتفاع در آنها مشخص شده است. به ندرت اتفاق می‌افتد که ما به جسمی نگاه کنیم و بعد سوم را در آن تشخیص ندهیم. مانند شکل ۲ــ۶ که ناظر تقریباً در مقابل جسم واقع شده و فقط دو بعد آن قابل رؤیت است.

شکل ۱ــ۶

تصاویری را هم که ما از یک جسم ترسیم می‌کنیم می‌تواند هر سه بعد آن را نمایش دهد که به آن تصاویر سه بعدی می‌گویند و یا فقط دو بعد آن را نشان دهد که تصاویر دو بعدی نام دارند.

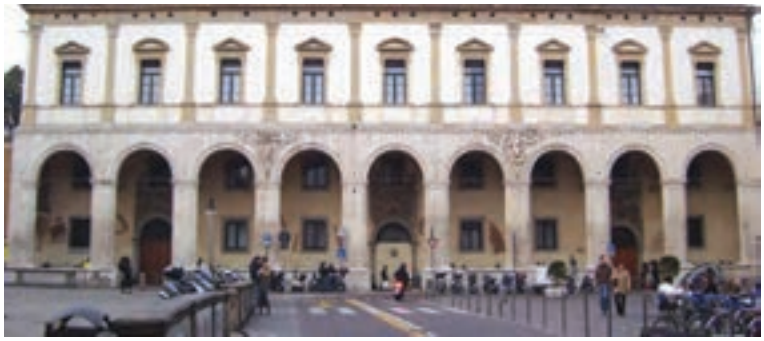

در تصاویر سه بعدی شکل ظاهری جسم به خوبی نشان داده می‌شود، و ما درک نسبتاً خوبی از کلیت جسم پیدا می‌کنیم. اما به دلیل آنکه همه وجه‌های آن کاملاً روبه‌روی دید ما قرار ندارد، شکل و اندازهٔ حقیقی آنها به خوبی معرفی نمی‌شود بنابراین اگر لازم باشد حجمی را به دیگران معرفی کنیم لازم است علاوه بر تصاویر سه بعدی از تصاویر دو بعدی نیز کمک بگیریم. در مواردی نیز تصاویر دو بعدی اطلاعاتی را به مخاطب می‌دهد که به هیچ وجه امکان ندارد در تصاویر سه بعدی ارائه شود.

شکل ۲ــ۶

در این فصل ابتدا به صورت مقدماتی، مفهوم تصویر و انواع تصاویر دو بعدی مورد استفاده در ترسیم فنی معرفی شده و سپس کاربرد آنها و شیوه ترسیم این تصاویر در ساده‌ترین حالت بیان می‌شود.

تصاویر دو بعدی

تصاویر دو بعدی تصاویری هستند که در آنها، دو بعد از سه بعد فضا نمایش داده شده است؛ به عبارت دیگر تصاویر دو بعدی تصاویری هستند که در هر کدام از آنها یکی از بعدهای سه گانه یک جسم رسم نشده نباشد. با توجه به این تعریف سه تصویر دو بعدی می‌توان تعریف نمود :

تصویر افقی : تصویری که در آن بعد ارتفاع رسم نشده باشد.

تصویر قائم : تصویری که در آن بعد طول رسم نشده باشد.

تصویر جانب : تصویری که در آن بعد عرض رسم نشده باشد.

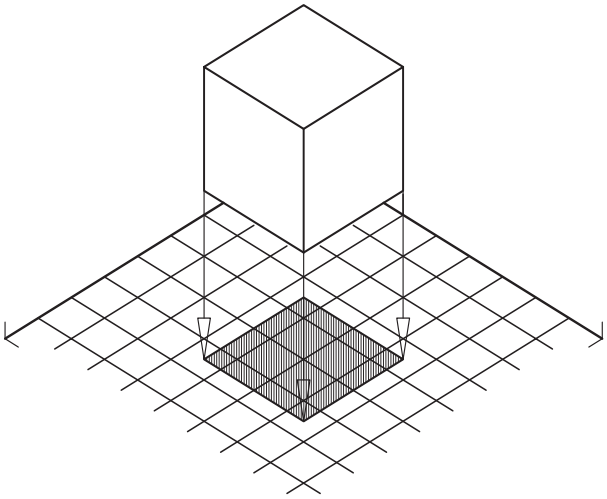

تصویر افقی : تصویر افقی منظری از بالای حجم یا بام ساختمان را نمایش می‌دهد. همان‌گونه که شکل ۳ــ۶ نشان می‌دهد در این نوع تصویر، شعاع‌های مصور خطوط قائم هستند که حجم یا ساختمان را بر روی یک صفحه افقی تصویر می‌کنند.

شکل ۳ــ۶

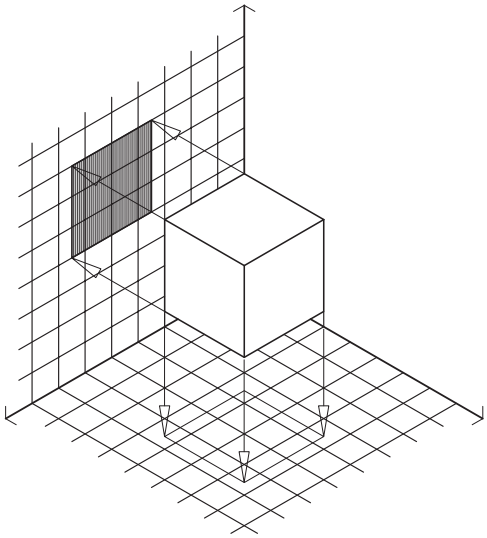

تصویر قائم : تصویری که منظری از روبه‌روی حجم یا ساختمان را نمایش می‌دهد. شکل ۴ـ۶ این تصویر را نمایش می‌دهد.

شکل ۴ـ۶

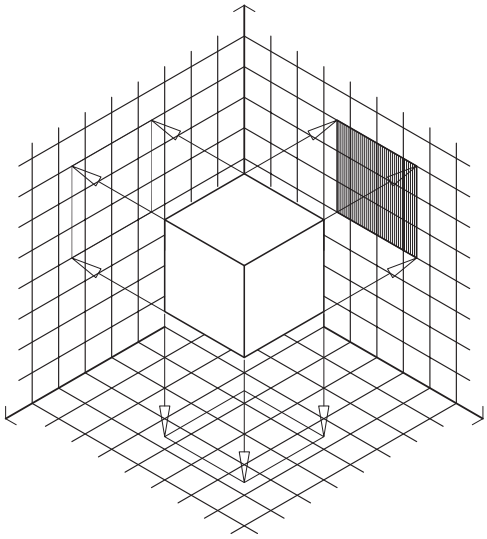

تصویر جانب : تصویری که منظری از جانب چپ یا جانب راست را نمایش می‌دهد. آنچه که در میان تصویر دو بعدی سه‌گانه مرسوم است، بیشتر جانب چپ می‌باشد.

شکل ۵ـ۶ این تصویر را نمایش می‌دهد.

شکل ۵ـ۶

دستگاه تصاویر دو بعدی

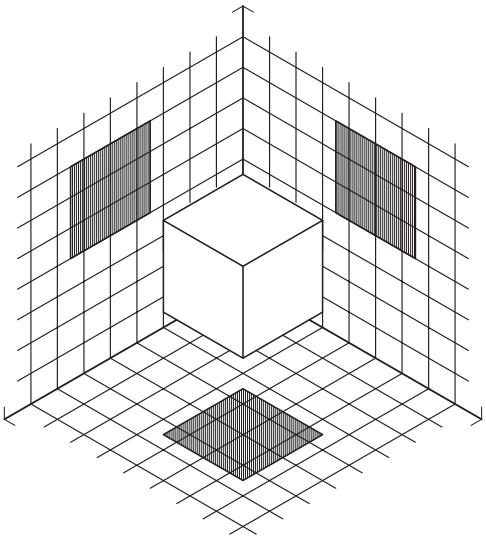

دستگاه تصاویر دو بعدی عبارت است از همنشینی صفحات تصاویر افقی، قائم و جانب در کنار یکدیگر، به گونه‌ای که طبق شکل ۶ـ۶ یک کنج ایجاد شود.

شکل ۶ـ۶

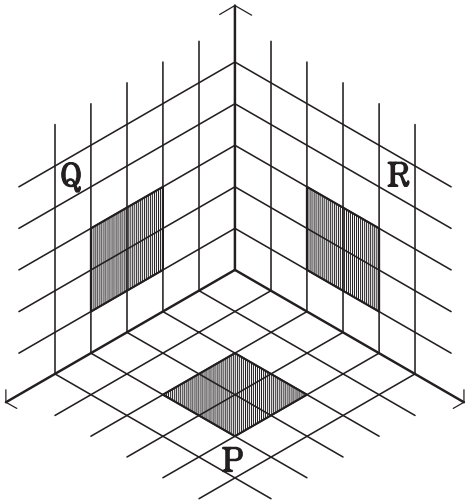

صفحات یاد شده دو به دو بر هم عمودند. شکل ۷ـ۶ این دستگاه را معرفی می‌کند. در این شکل، صفحه (P) معرف صفحه تصویر افقی، (Q) معرف صفحه تصویر قائم، و (R) معرف صفحه تصویر جانب می‌باشد. در این شکل تصاویر دو بعدی یک

شکل ۷ـ۶

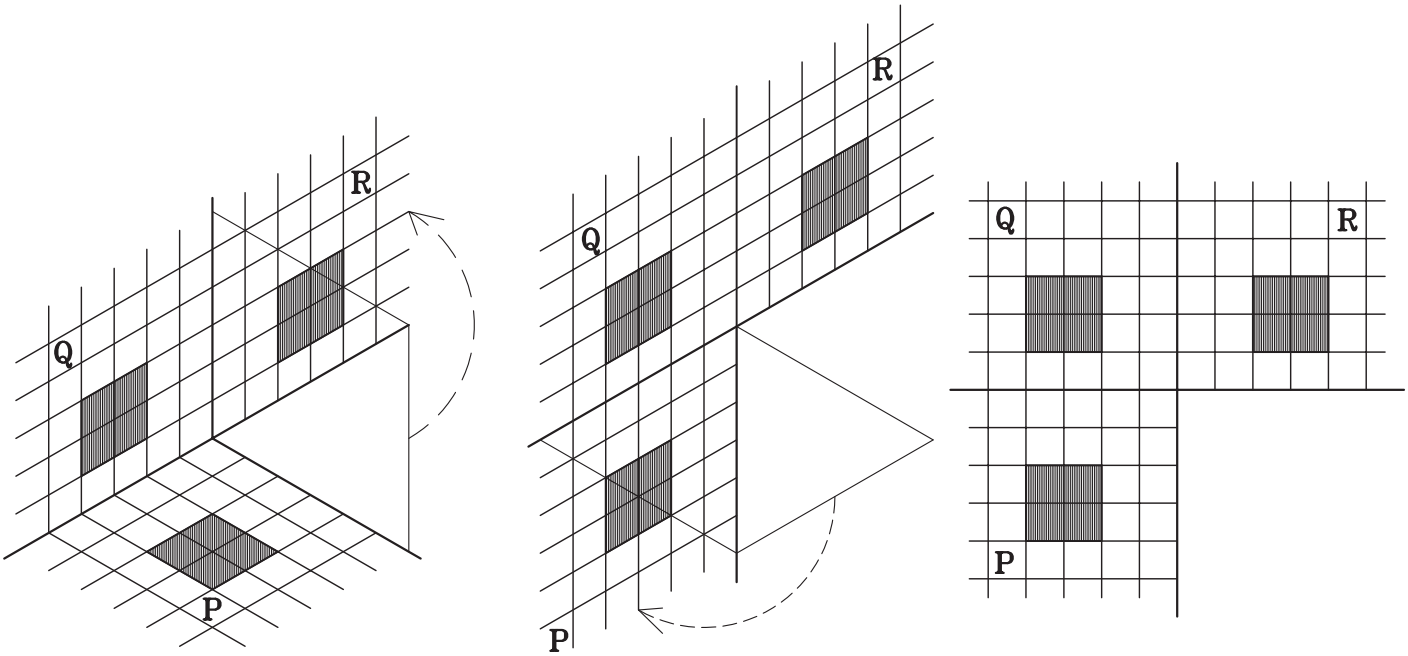

مکعب مربع بر روی صفحات تصویر نیز رسم شده است. همان‌گونه که این شکل نشان می‌دهد، تصاویر دو بعدی در یک دستگاه سه‌بعدی معرفی شده‌اند. برای نمایش تصاویر در یک دستگاه دوبعدی باید صفحات تصویر از هم جدا شوند (شکل ۸ــ۶).

شکل ۸ــ۶

تصویر نقطه

تصویر نقطه بر روی هر کدام از صفحات تصویر دو بعدی، یک نقطه است. همان‌گونه که در معرفی صفحات تصویر دو بعدی ذکر شد، هر نقطه در فضا با توجه به دستگاه تصاویر دو بعدی دارای سه بعد طول، عرض و ارتفاع می‌باشد که با توجه به این سه بعد تصاویر سه گانه یک نقطه معرفی می‌شود.

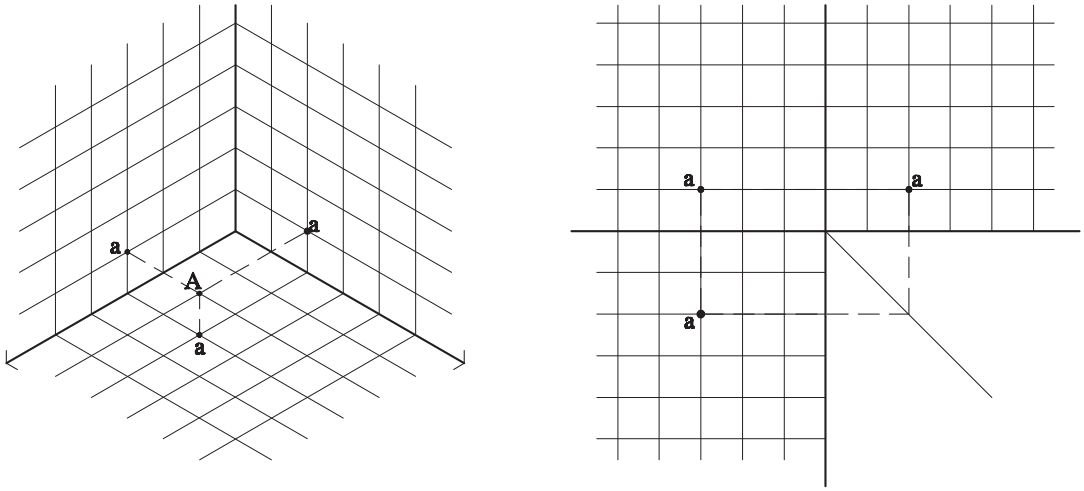

مثال : نقطه A با طول ۲، عرض ۳ و ارتفاع ۱ به صورت A(۲،۳،۱) معرفی می‌شود. تصویر افقی (a)، تصویر قائم (a′) و تصویر جانب (a″) آن در شکل ۹ــ۶ رسم شده است.

شکل ۹ــ۶

همان‌گونه که در مثال بالا نیز دیده می‌شود، در تصویر افقی، بعدهای طول و عرض مشخص بوده و بعد ارتفاع مشخص نمی‌باشد. در تصویر افقی فاصله تصویر نقطه از صفحه قائم به‌عنوان طول و فاصله تصویر نقطه از صفحه نیم‌رخ به عنوان عرض تعریف می‌شود.

در تصویر قائم بعد طول مشخص نیست. فاصله تصویر نقطه از صفحهٔ افق معرف ارتفاع و فاصله تصویر نقطه از صفحه نیم‌رخ معرف عرض است.

در تصویر جانبی نیز بعد عرض مشخص نیست. فاصله تصویر نقطه تا صفحه افق معرف ارتفاع نقطه، و فاصله آن تا صفحهٔ قائم معرف طول نقطه A می‌باشد.

به خط‌های رابط که ارتباط سه صفحه را نشان می‌دهد توجه کنید.

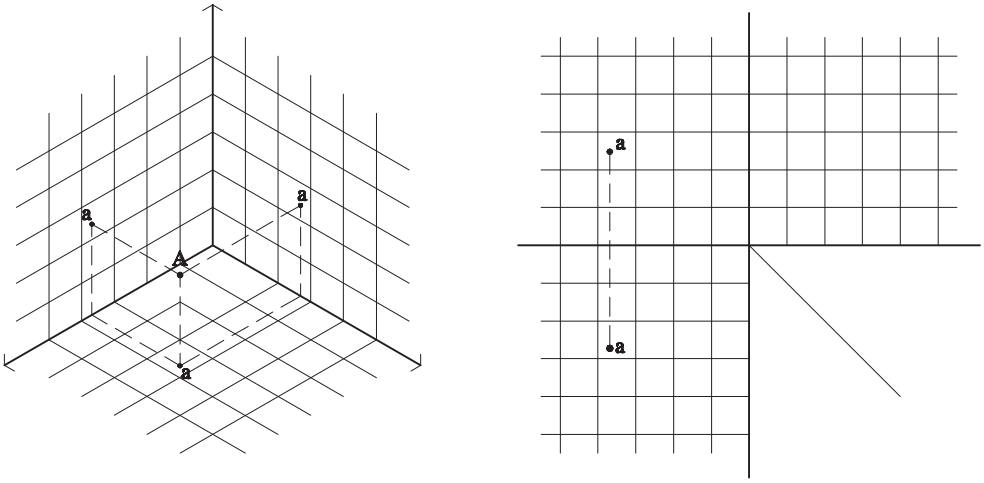

تمرین ۱ : در شکل ۱۰ــ۶ تصاویر افقی و قائم نقطه A مشخص شده تصویر نیمرخ آن را پیدا کنید.

شکل ۱۰ــ۶

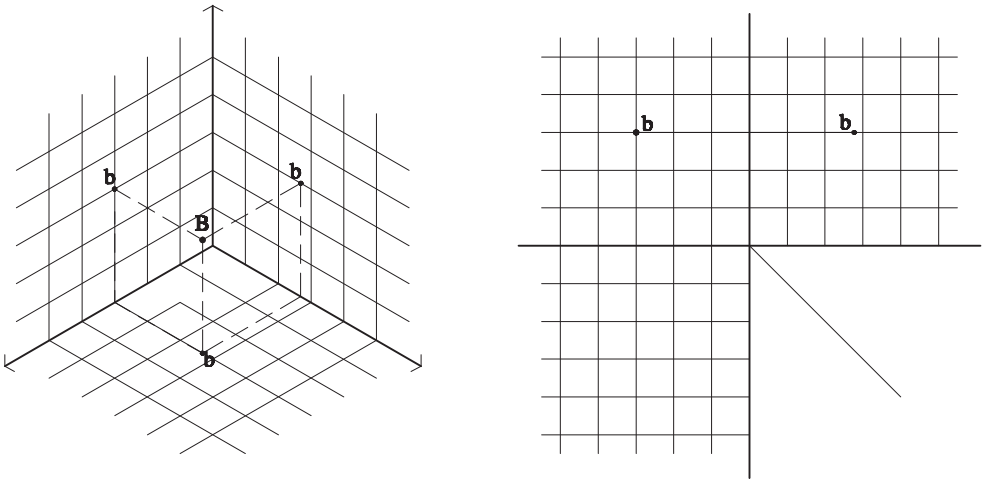

تمرین ۲ : در شکل ۱۱ــ۶ تصاویر نیمرخ و قائم نقطهB مشخص شده تصویر افقی آن را پیدا کنید.

شکل ۱۱ــ۶

تمرین ۳ : تصاویر دو بعدی نقطه B(۲،۱،۰) را در دستگاه تصاویر دو بعدی رسم کنید.

تمرین ۴ : تصاویر دو بعدی نقطه O(۰،۰،۰) را در دستگاه تصاویر دو بعدی رسم کنید.

تصویر خط

اگر بتوانیم تصویر یک نقطه را در صفحات تصویر ترسیم کنیم آیا می‌توانیم تصویر یک پاره‌خط راست را در صفحات تصویر رسم نماییم؟

آیا اگر تصاویر دو سر پاره‌خط را پیدا کنیم و آنها را به هم متصل نماییم تصویر خط مشخص می‌شود؟

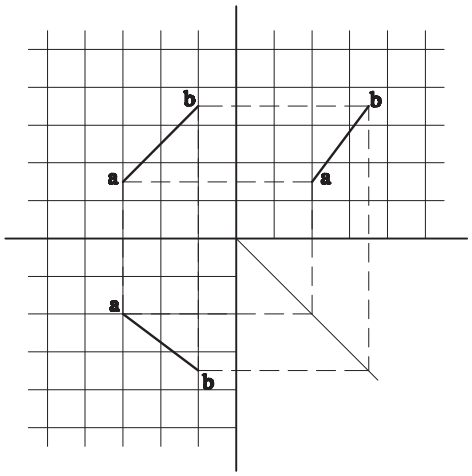

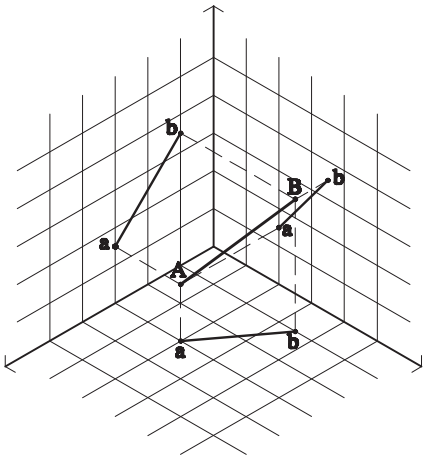

مثال : تصاویر سه گانه خط AB در شکل ۱۲ـ۶ رسم شده است.

شکل ۱۲ـ۶

به خط‌های رابط دقت کنید. توجه کنید که در دو صفحه قائم و نیم‌رخ ارتفاع نقاط یکی است. همچنین در دو صفحه قائم و افق فاصله نقاط از صفحه نیم‌رخ با هم مساوی است. و در دو صفحه افق و نیم‌رخ هم، نقاط خط از صفحه قائم به یک فاصله‌اند.

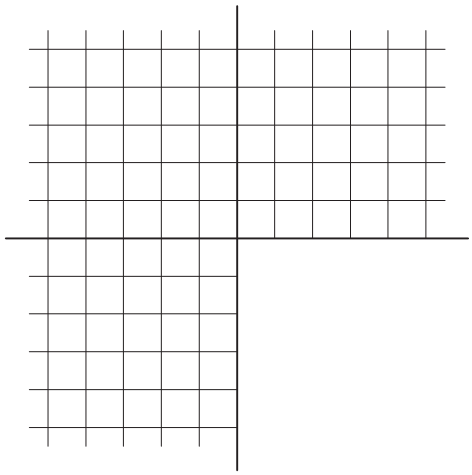

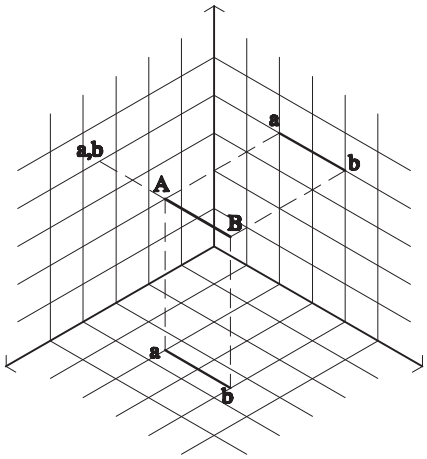

تمرین ۱ : آیا می‌توانید تصاویر سه گانه خط AB را در شکل ۱۳ـ۶ ترسیم کنید؟

شکل ۱۳ـ۶

تمرین۲ : در هر یک از شکل‌های ۱۴ــ۶ و ۱۵ــ۶ تصاویر دو بعدی خط AB را ترسیم کنید.

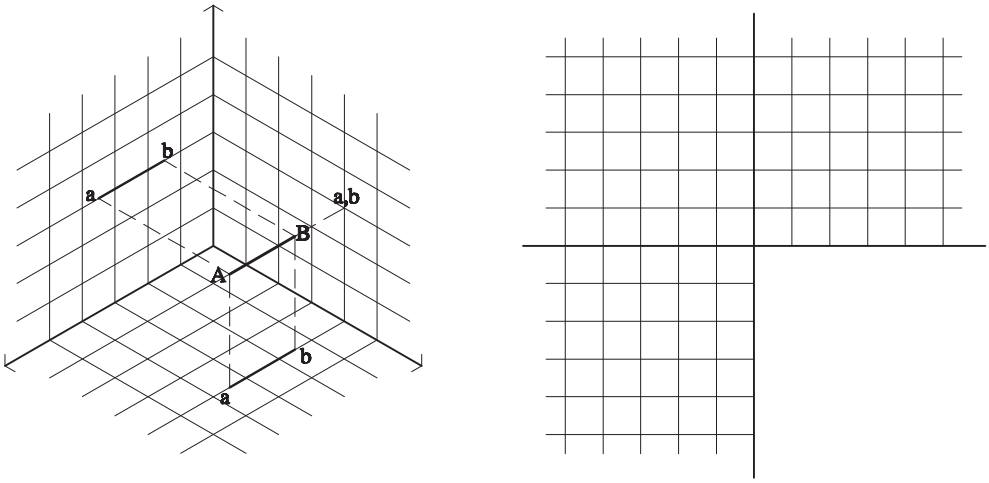

شکل ۱۴ــ۶

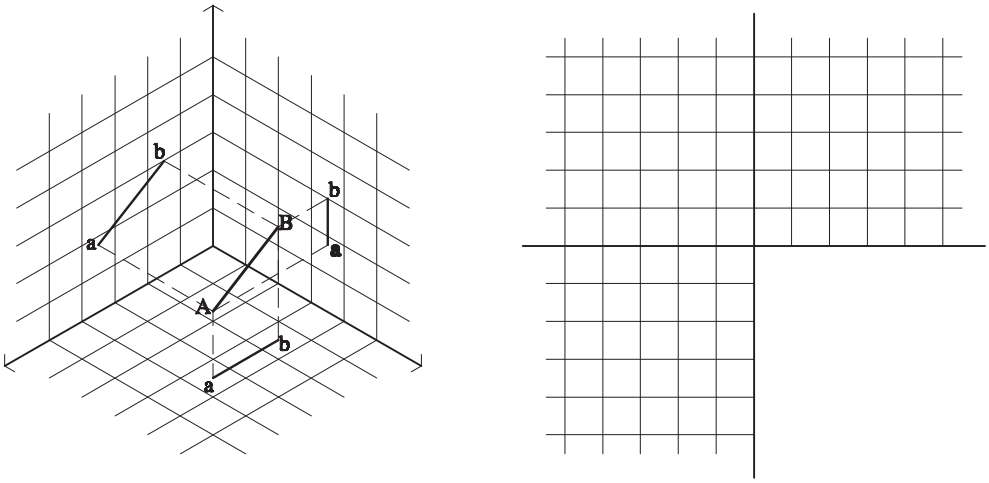

شکل ۱۵ــ۶

تمرین

۱ــ تصاویر افقی، قائم و جانب خط CD را رسم کنید. D(۲,۲,۲) و C(۱,۱,۱)

۲ــ تصاویر افقی، قائم و جانب خط EF را رسم کنید. نقطه E دارای طول ۲ و عرض ۶ می‌باشد. نقطه F دارای طول ۴ و عرض ۱ است. ارتفاع هر دو نقطه نیز ۳ می‌باشد.

۳ــ تصاویر افقی، قائم و جانب خطی را رسم کنید که با زمین موازی بوده و نقطه G بر روی آن خط دارای مختصات (۳،۲،۲) باشد.

۴ــ در هر یک از شکل‌های ۱۶ــ۶ و ۱۷ــ۶ تصاویر دو بعدی خط AB را ترسیم کنید.

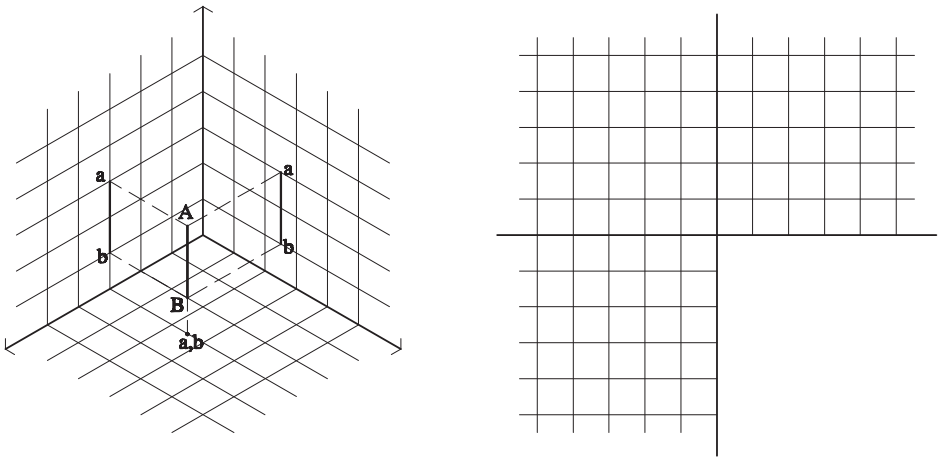

شکل ۱۶ــ۶

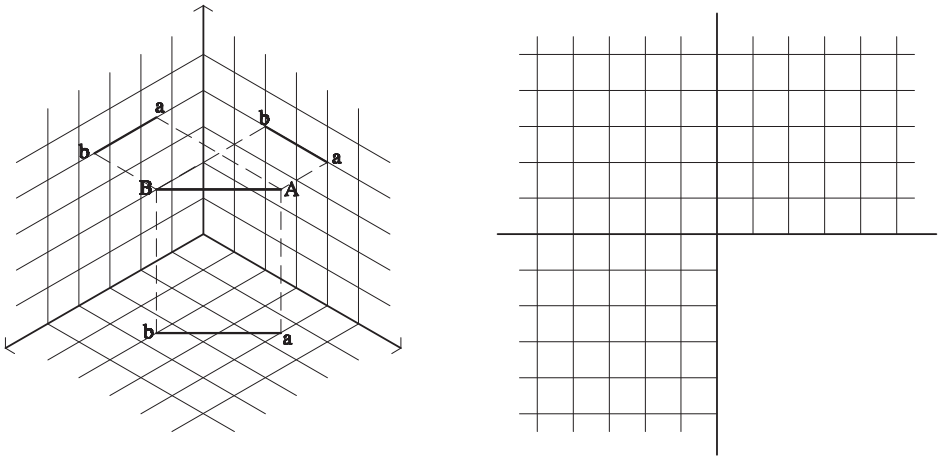

شکل ۱۷ــ۶

تصویر صفحات محدود شده

صفحات از نقاط و خطوط تشکیل شده‌اند. اگر چگونگی تصویر خط‌ها را بر صفحات تصویر آموخته باشیم، ترسیم تصویر صفحات ساده است. به شکل ۱۸ــ۶ دقت کنید. مربع ABCD یک صفحه موازی با صفحه افق است که تصاویرش بر سه صفحه ترسیم شده است. مشاهده می‌کنید که تصویر این مربع در صفحه افق، مربعی مساوی مربع اصلی است و در دو صفحه قائم و نیم‌رخ به صورت یک خط دیده می‌شود.

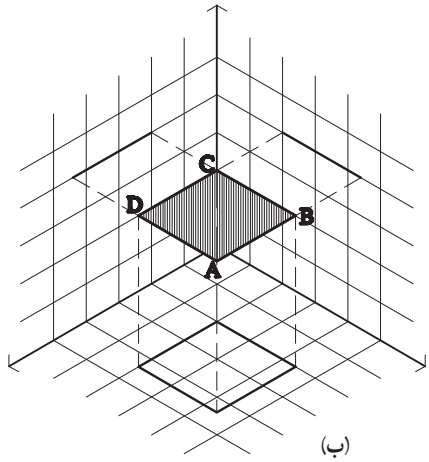

(ب)

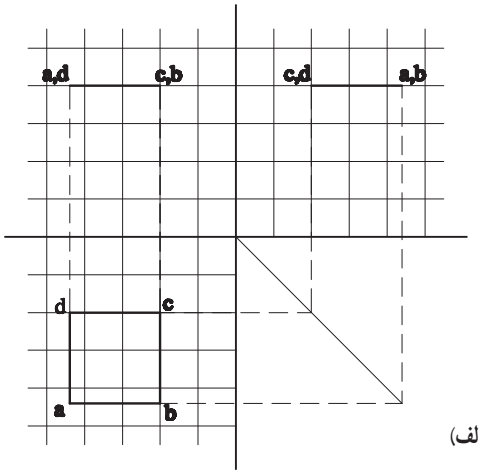

(الف)

شکل ۱۸ــ۶

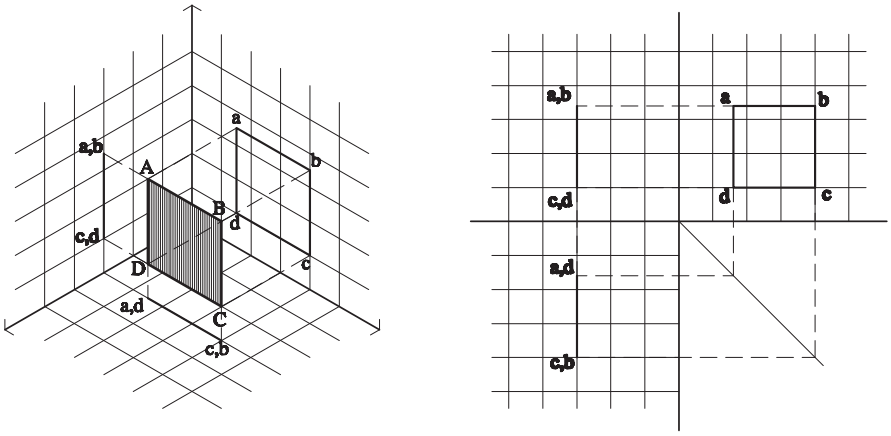

در شکل۱۹ـ۶ یک مربع در حالتی که موازی با صفحه نیمرخ است، تصویر شده است.

شکل ۱۹ـ۶

تمرین : مربعی هم اندازه مربع‌های دو مثال بالا در صفحات تصویر ترسیم کنید. در حالتی که مربع با صفحه تصویر قائم موازی باشد و از آن ۲ واحد فاصله داشته باشد.

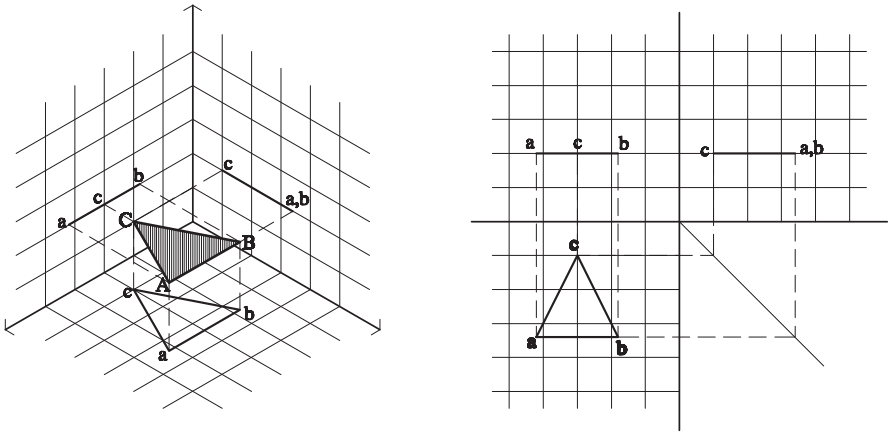

در شکل ۲۰ـ۶ تصویر یک مثلث موازی با افق ترسیم شده است.

شکل ۲۰ـ۶

تمرین : آیا می‌توانید تصاویر مثلث‌هایی را ترسیم کنید که با صفحات قائم و نیمرخ موازی باشند؟

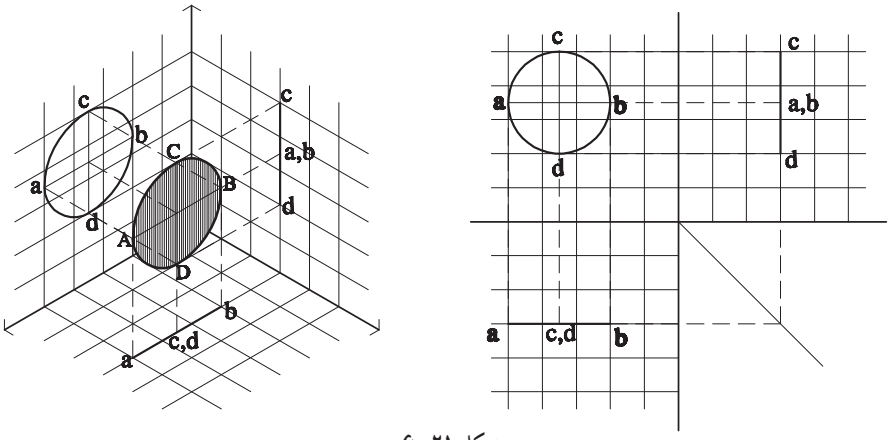

در شکل ۲۱ـ۶ تصاویر یک دایره بر صفحات تصویر ترسیم شده است.

شکل ۲۱ـ۶

به شکل ۲۲ـ۶ توجه کنید سه تصویر یک صفحه مستطیل شکل ترسیم شده است. این صفحه بر صفحه افق تصویر عمود است.

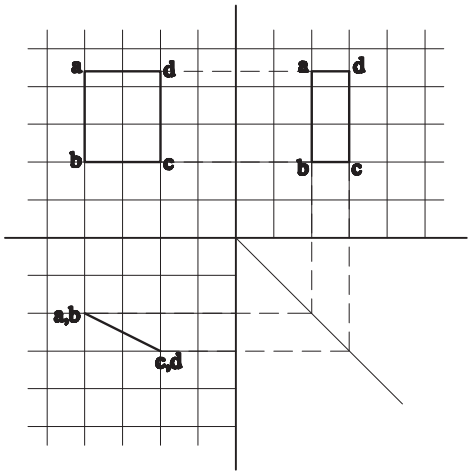

شکل ۲۲ـ۶

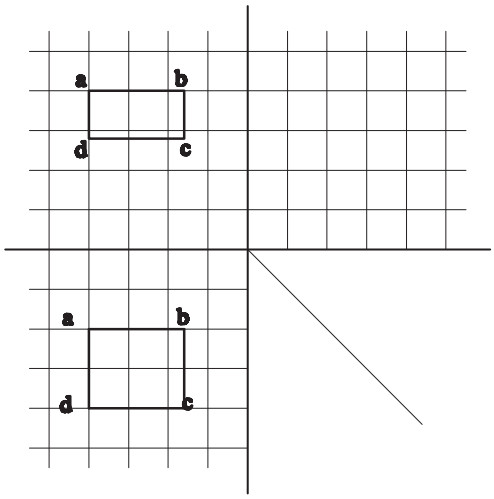

شکل ۲۴ـ۶

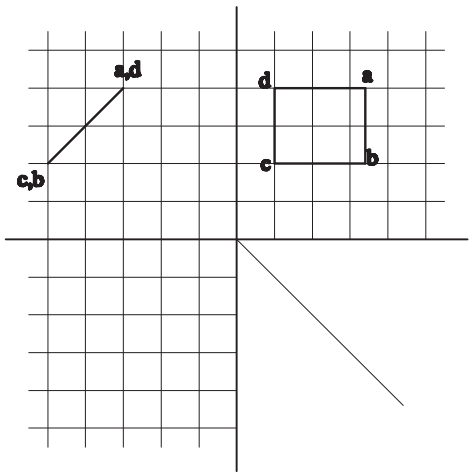

تمرین : در هر یک از شکل‌های ۲۳ـ۶ تا ۲۵ـ۶ دو تصویر از یک صفحه ترسیم شده است. با توجه به شکل بالا آیا می‌توانید تصویر سوم آنها را رسم کنید. این صفحات چه حالتی نسبت به صفحات تصویر دارند؟

شکل ۲۳ـ۶

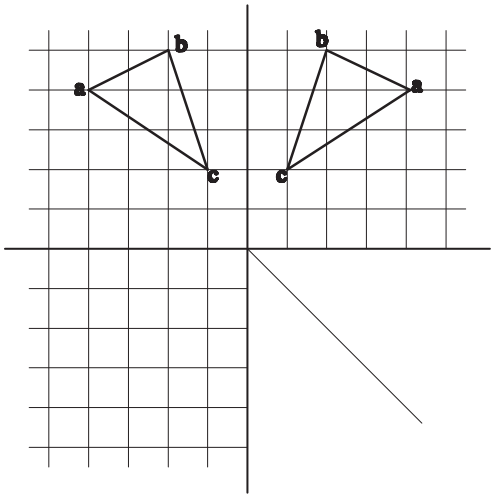

آیا می‌توانید تصویر سوم مثلث شکل ۲۵ـ۶ را ترسیم کنید؟

شکل ۲۵ـ۶

تصویر احجام ساده

حجم‌ها هم، از تعدادی صفحه شکل گرفته‌اند. اگر بتوانیم یک حجم را به صفحات و خطوط تفکیک کنیم، می‌توانیم تصاویر آنها را در صفحات تصویر رسم نماییم.

احجام ساده عبارت‌اند از : مکعب، استوانه، هرم، مخروط و کره.

سایر احجام را می‌توان ترکیبی از احجام ساده و یا بخشی از آنها دانست.

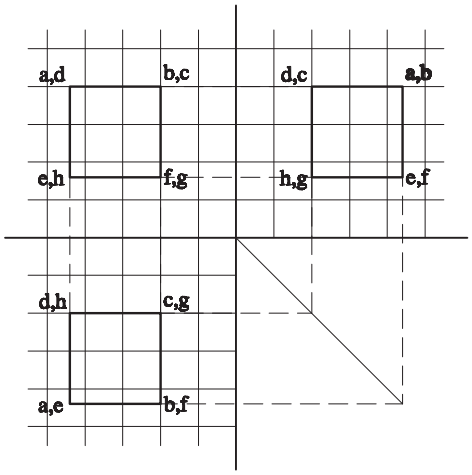

مکعب : تصاویر افقی، قائم و جانب مکعب، یک مربع می‌باشد. شکل ۲۶ــ۶ این تصاویر را نمایش می‌دهد.

شکل ۲۶ــ۶

تصویر افقی مکعب، یک صفحه افقی (موازی با صفحه افق) است که توسط چهار خط محدود شده است. تصویر قائم آن نیز یک صفحه موازی با صفحه قائم و تصویر جانب آن نیز یک صفحه موازی با صفحه جانب است که هر کدام توسط چهار خط محدود شده است.

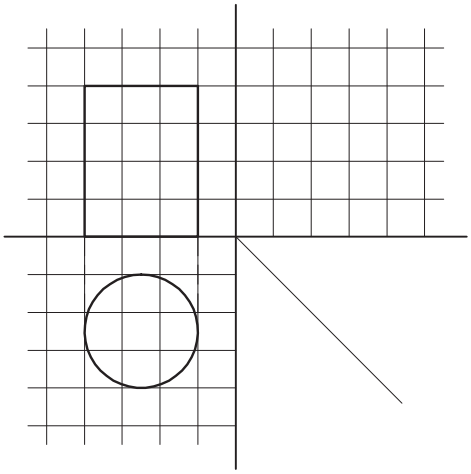

استوانه : در شکل ۲۷ــ۶ دو تصویر از تصاویر دو بعدی استوانه رسم شده است. آیا می‌توانید تصویر سوم آن را رسم کنید؟

شکل ۲۷ــ۶

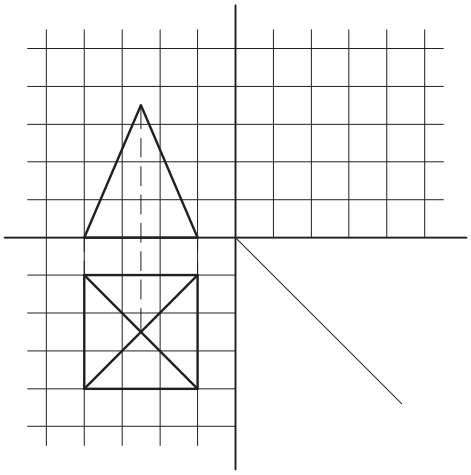

هرم : در شکل ۲۸ــ۶ تصاویر دو بعدی هرم مربع‌القاعده ترسیم شده است. آیا می‌توانید تصویر سوم آن را رسم کنید؟

شکل ۲۸ــ۶

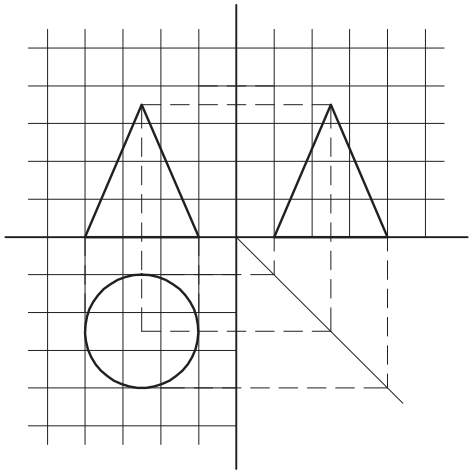

مخروط : در شکل ۲۹ــ۶ تصاویر دو بعدی مخروط ترسیم شده است.

شکل ۲۹ــ۶

تمرین

۱ــ تصاویر دو بعدی هرم مثلث القاعده‌ای را رسم کنید که طول هر ضلع قاعده آن ۶ واحد و ارتفاع هرم ۱۰ واحد باشد.

۲ــ تصاویر دو بعدی کره‌ای را رسم کنید که شعاع آن ۴ واحد باشد.

ترسیم تصاویر دو بعدی احجام ترکیبی

روش اول :احجام معمولاً ترکیبی از احجام ساده هستند.

برای ترسیم تصاویر دو بعدی احجام مرکب، می‌توان با محاط کردن حجم مرکب در یک حجم ساده و تصور یک کلیت ساده برای آن، ابتدا تصویر آن کلیت ساده را رسم نمود. سپس با توجه به رابطه بین حجم ساده و حجم مرکب به تکمیل تصویر رسم شده پرداخت. به عبارت دیگر باید به این سؤال پاسخ داد که با انجام چه تغییراتی در یک حجم ساده می‌توان به حجم مرکب مورد نظر دست یافت.

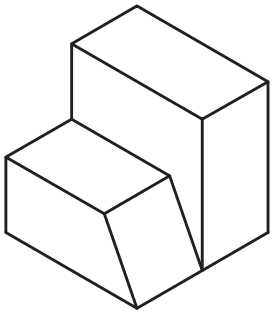

به شکل ۳۰ــ۶ دقت کنید آیا می‌توانیم این شکل را در یک مکعب‌مستطیل مشابه شکل ۳۱ــ۶ محاط کنیم؟

شکل ۳۰ــ۶

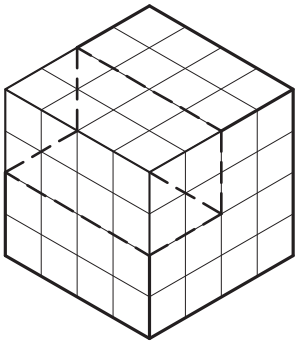

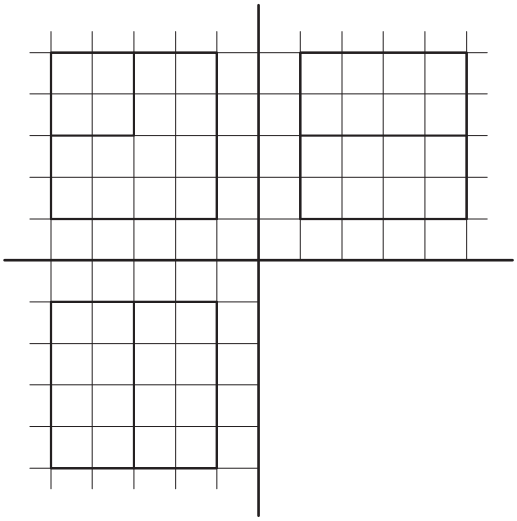

در شکل ۳۱ــ۶ حجمی معرفی شده است که می‌توان آن را از یک مکعب به‌دست آورد. بنابراین با ترسیم تصاویر مکعب و فهم رابطه بین این حجم و مکعب، تصاویر دو بعدی حجم یاد شده رسم می‌شود.

شکل ۳۱ــ۶

همان‌گونه که در شکل زیر می‌بینید ابتدا یک چهارم حجم مکعب از آن جدا شده و تصاویر آن ترسیم شده است و در مرحله بعد با جدا کردن حجم منشوری شکل از حجم باقی مانده و ترسیم خطوط آن ترسیم کامل می‌شود.

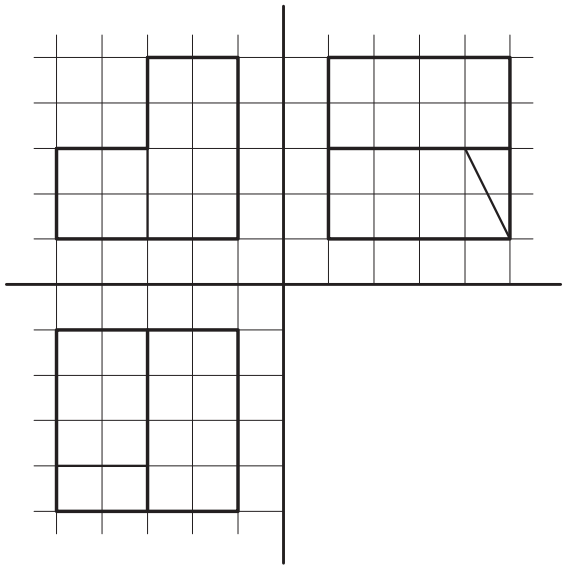

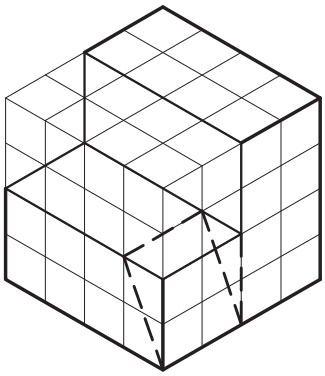

شکل ۳۲ــ۶

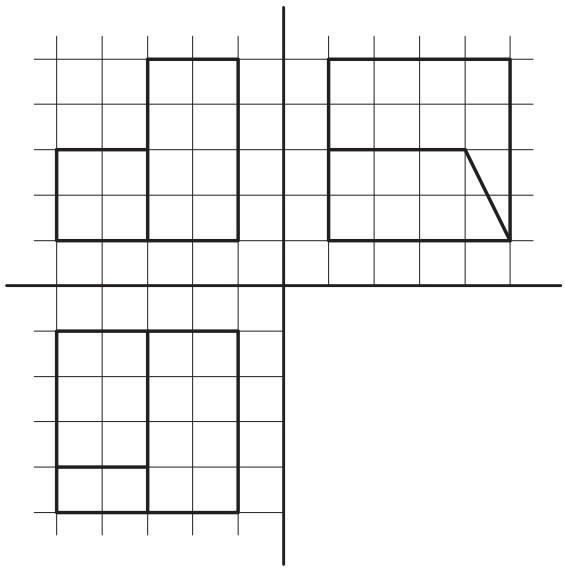

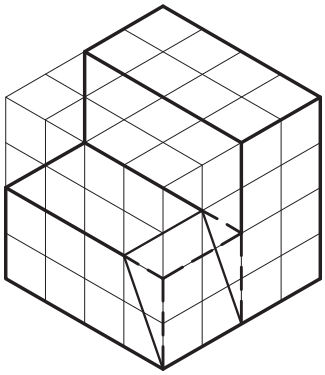

شکل ۳۳ــ۶

تمرین : در شکل‌های زیر سه تصویر احجام داده شده ناقص ترسیم شده است آنها را کامل کنید.

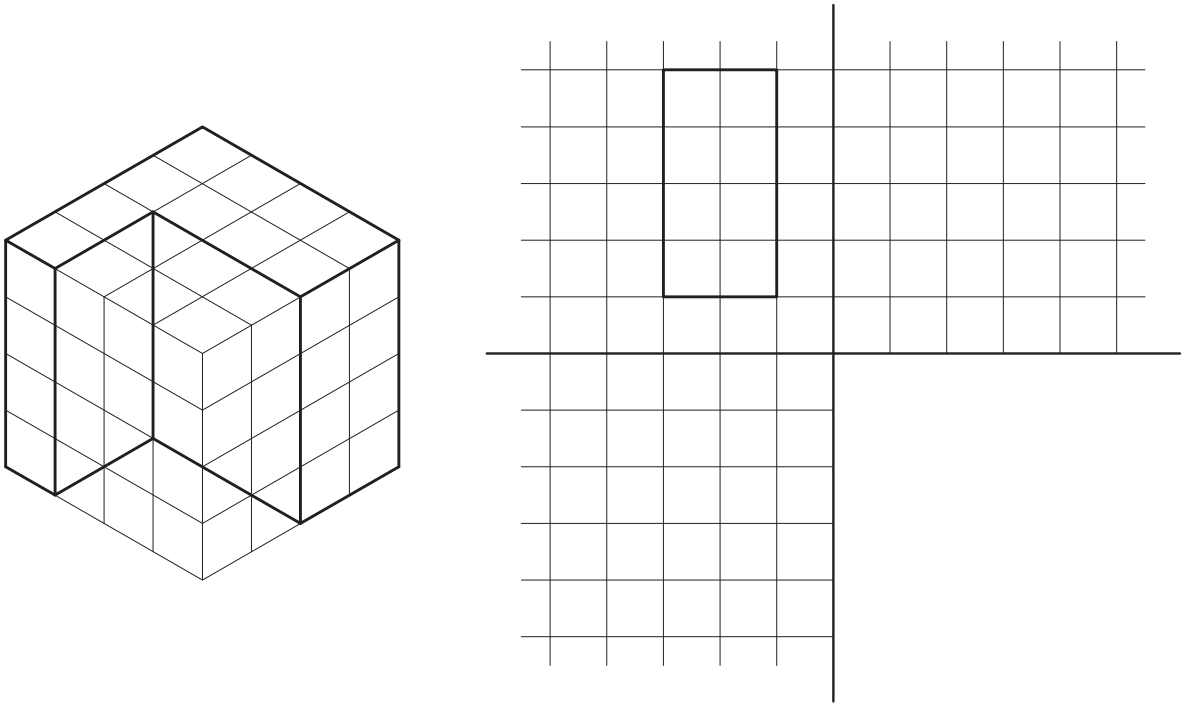

شکل ۳۴ــ۶

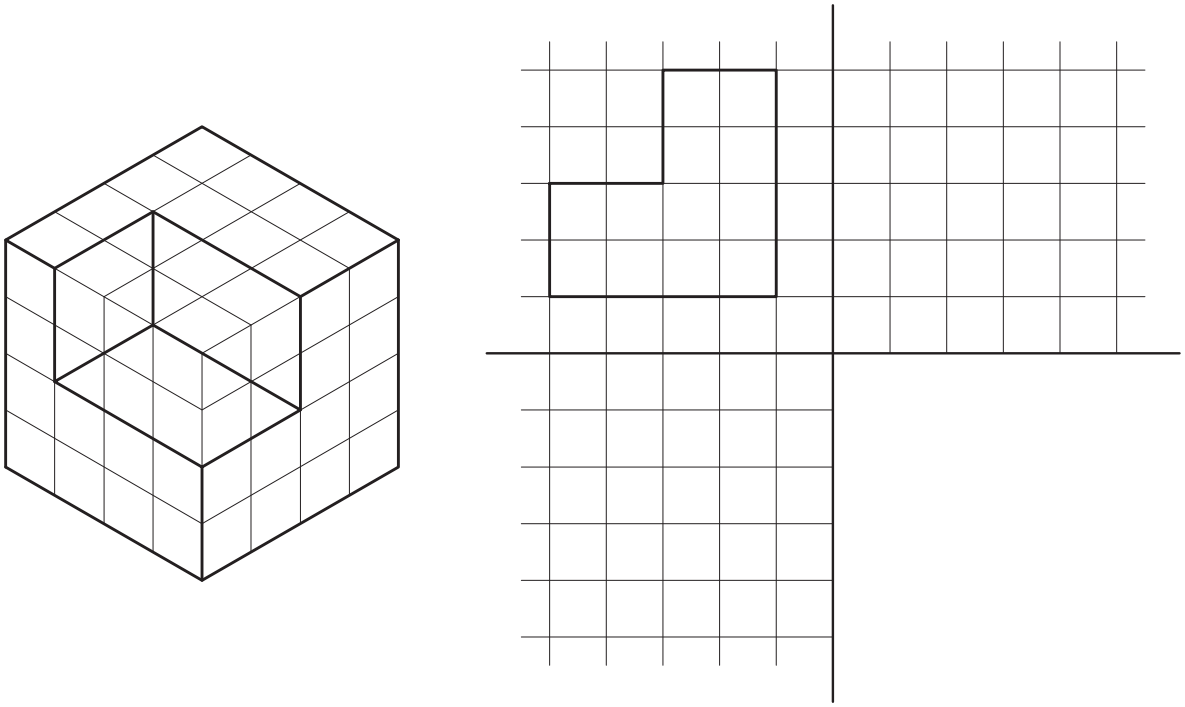

شکل ۳۵ــ۶

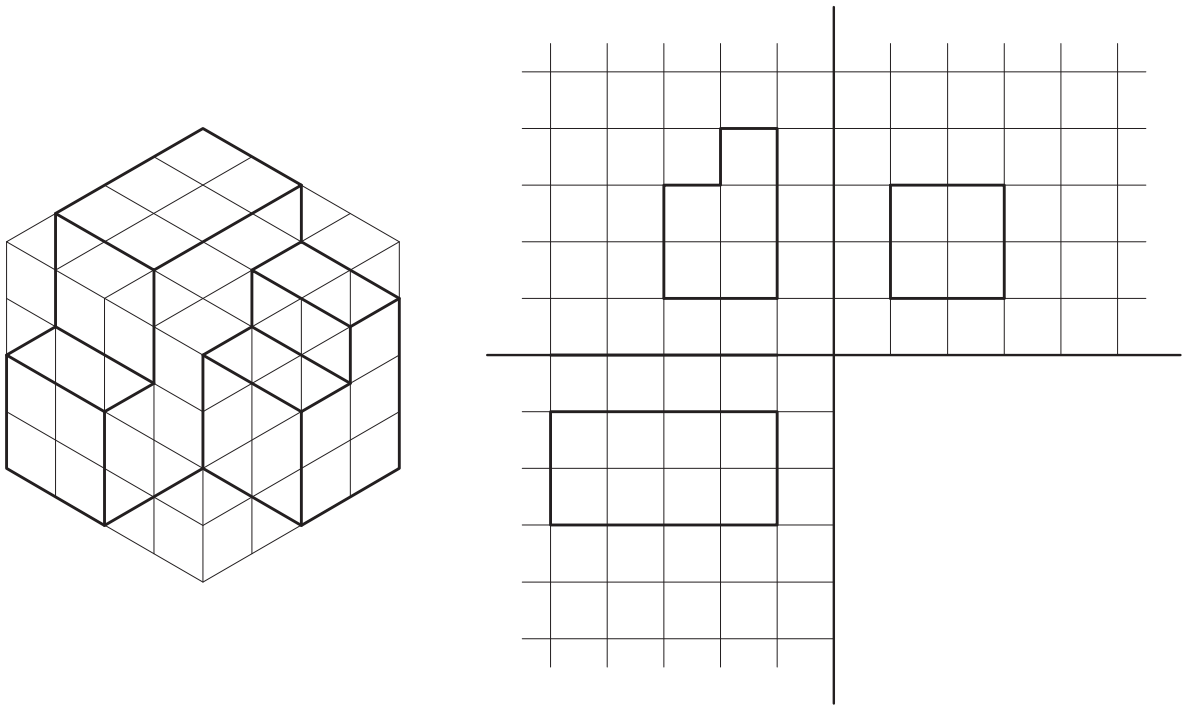

شکل ۳۶ــ۶

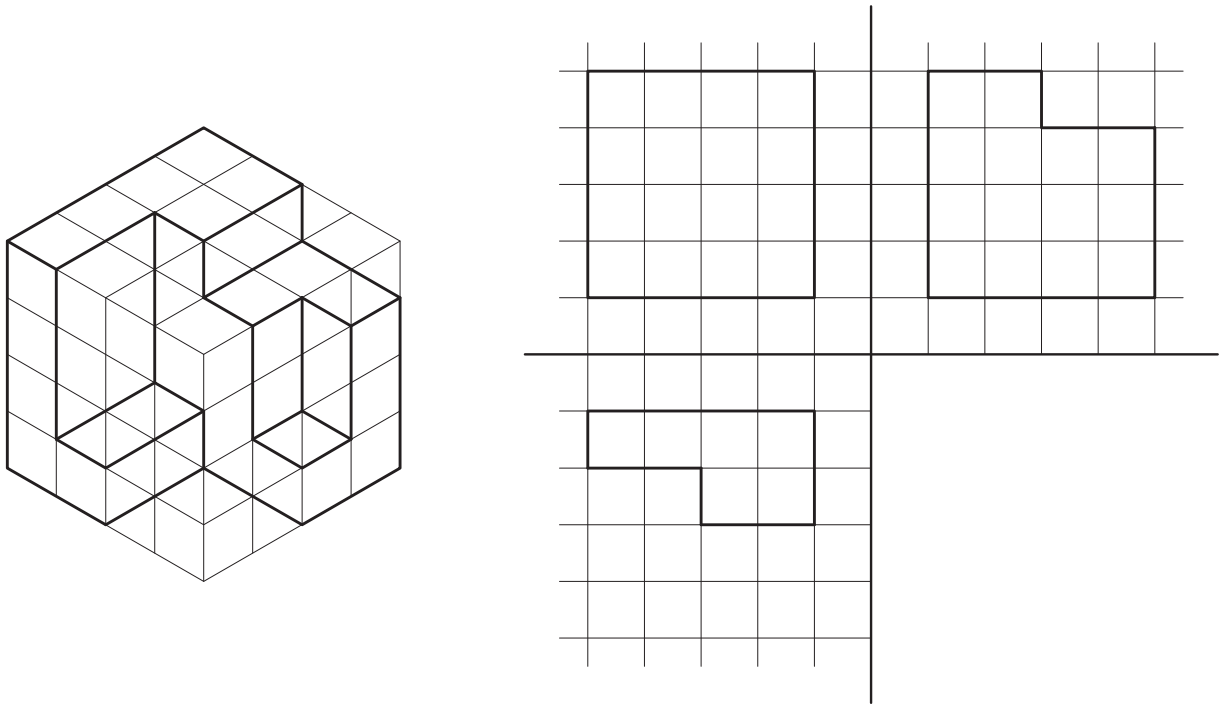

شکل ۳۷ــ۶

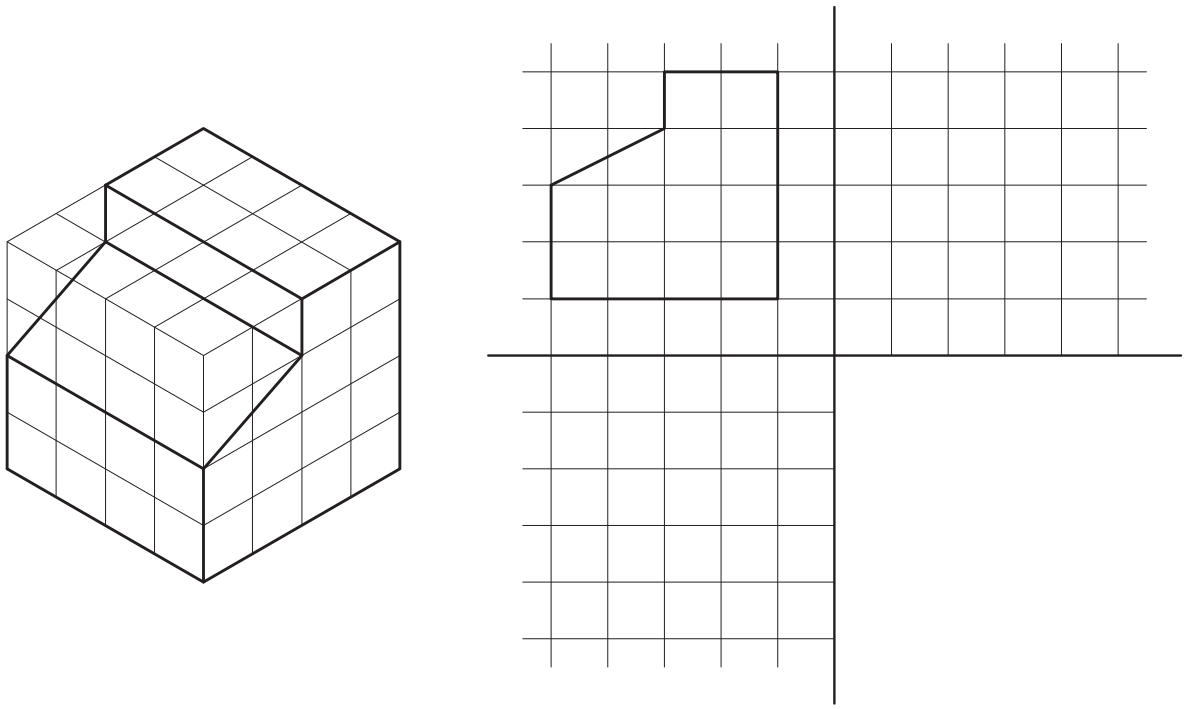

شکل ۳۸ــ۶

ترسیم تصاویر دو بعدی احجام ترکیبی

روش دوم :می‌توان احجام مرکب را به احجام ساده تفکیک نمود و با ترسیم تصاویر دو بعدی هر کدام، تصویر دو بعدی حجم مرکب را رسم نمود.

مثال : حجم معرفی شده در شکل ۳۹ــ۶ از دو حجم سادهٔ مخروط و استوانه تشکیل شده است و می‌توان آن را طبق شکل‌های ۴۰ــ۶ و ۴۱ــ۶ در قالب احجام ساده معرفی کرد.

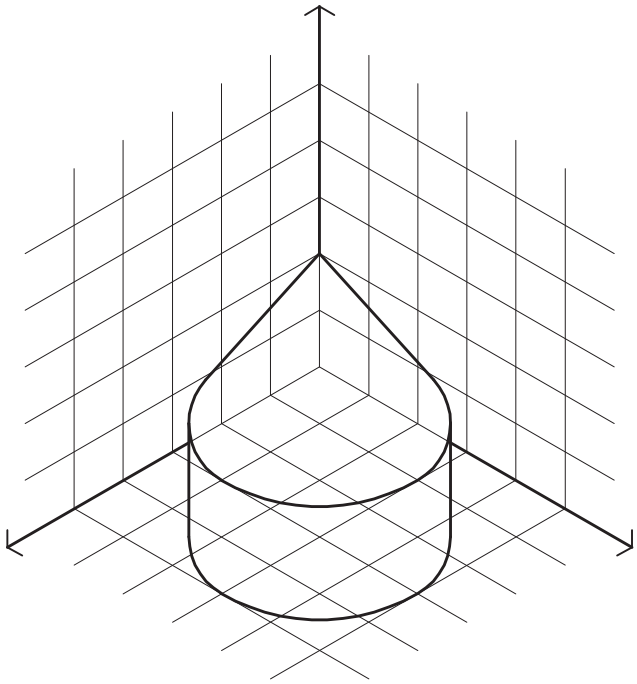

شکل ۳۹ــ۶

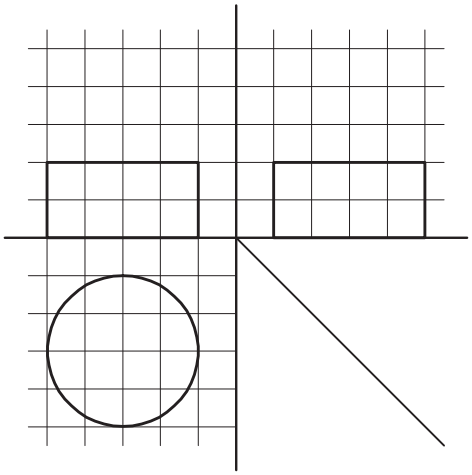

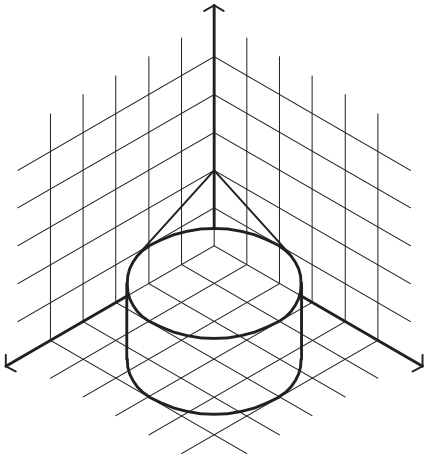

شکل ۴۰ــ۶

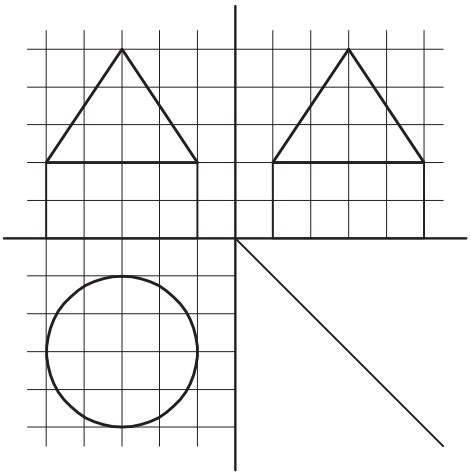

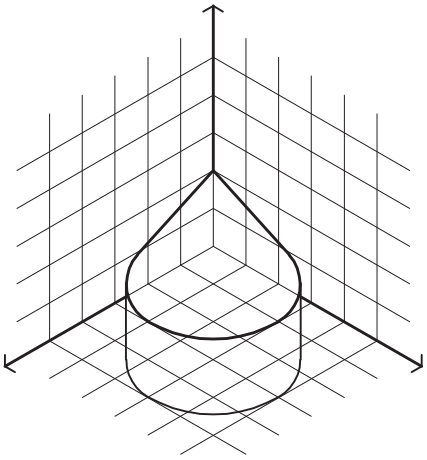

شکل ۴۱ــ۶

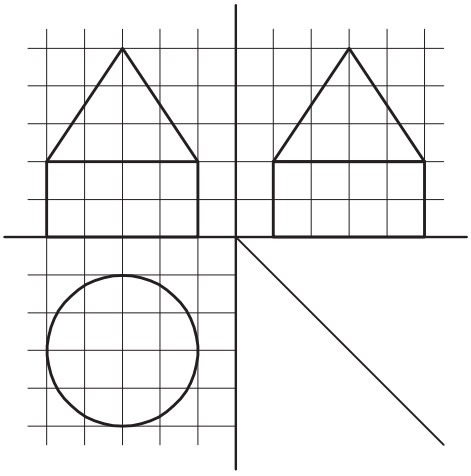

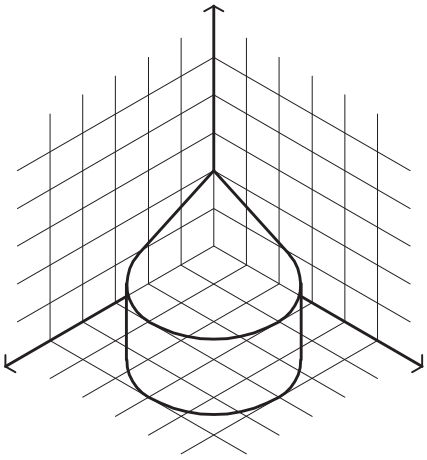

ترکیب تصاویر ۳۹ــ۶ و ۴۰ــ ۶، تصویر نهایی حجم را نشان می‌دهد (شکل ۴۲ــ۶).

شکل ۴۲ــ۶

تمرین منزل : تصاویر دو بعدی احجام معرفی شده در شکل‌های ۵۱ـ۶ تا ۵۸ـ۶ را رسم کنید.

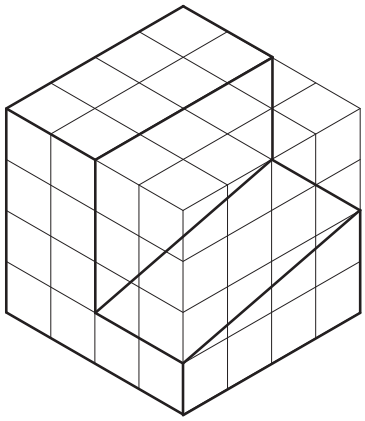

شکل ۴۳ـ۶

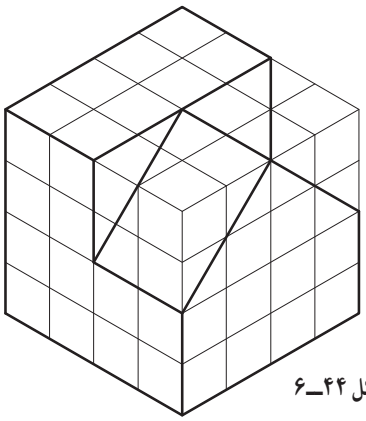

شکل ۴۴ـ۶

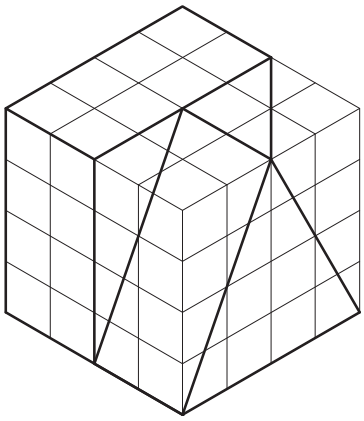

شکل ۴۵ـ۶

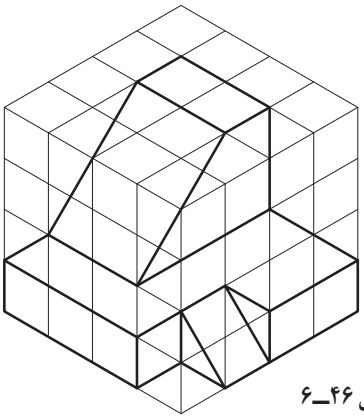

شکل ۴۶ـ۶

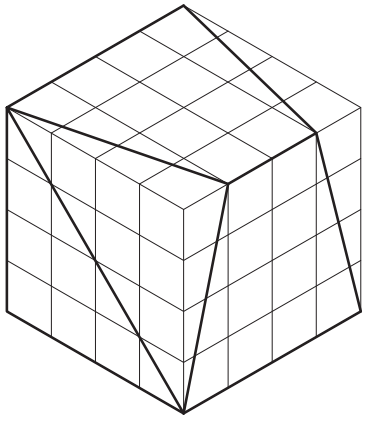

شکل ۴۷ـ۶

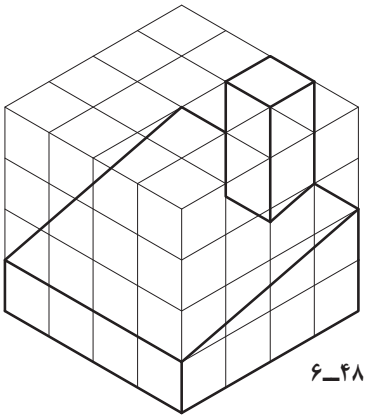

شکل ۴۸ـ۶

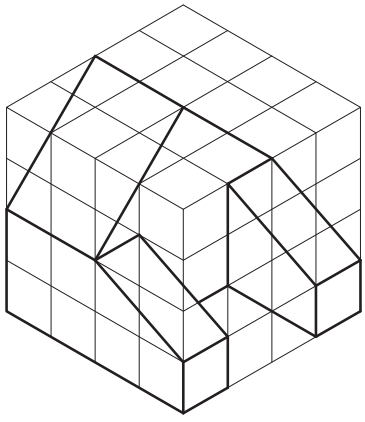

شکل ۴۹ـ۶

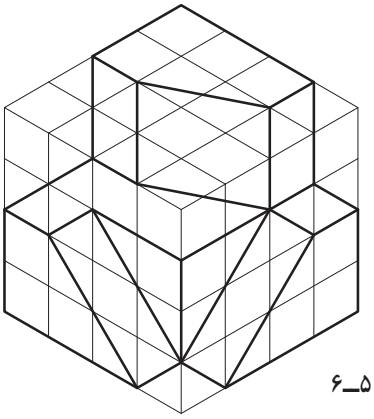

شکل ۵۰ـ۶

رسم تصویر قسمت‌های نامرئی جسم

هر قسمتی از جسم که برای ناظر در موقع تصویر کردن جسم، نامرئی باشد، و یا به عبارتی دیگر، ناظری که در موقعیت جلو، بالا و یا چپ جسم قرار می‌گیرد تا تصویر مربوطه را رسم کند، اگر قسمتی از جسم در دید او قرار نگیرد، در این صورت، در تصویر، آن قسمت خط‌چین رسم می‌شود.

در شکل ۴۹ـ۶ تصویر سه بعدی یک جسم و در شکل ۵۰ـ۶ سه تصویر از آن جسم، رسم شده است. در این سه تصویر، قسمت‌های نامرئی برای ناظر در هر تصویر، خط‌چین رسم شده است. لازم به توضیح است که، چون عمقی برای شیار زیر جسم مشخص نشده است، لذا آن شیار سرتاسری در نظر گرفته می‌شود. اگر شیار یا سوراخی سرتاسری نباشد، در تصویر عمق آن مشخص می‌شود.

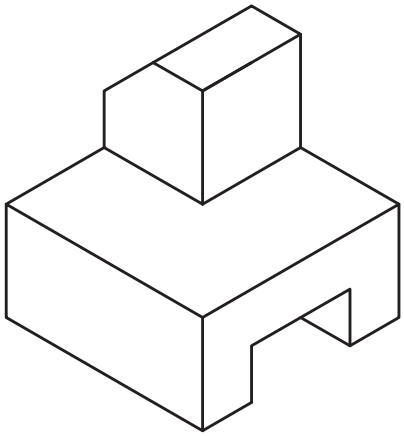

شکل ۵۱ـ۶

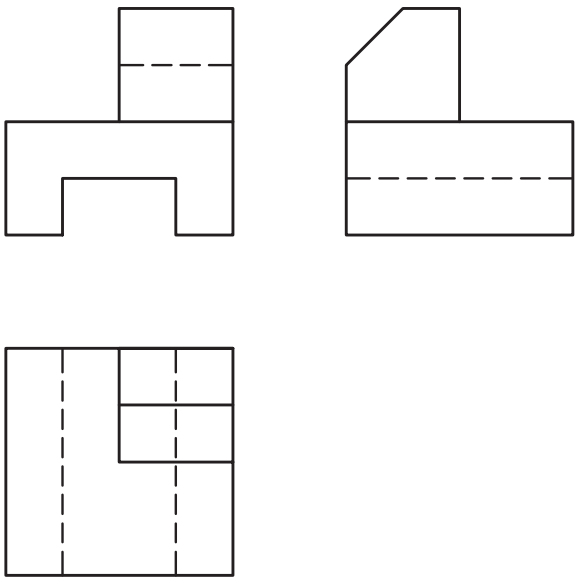

شکل ۵۲ـ۶

تمرین : در شکل‌های زیر سه تصویر احجام داده شده را ترسیم کنید.

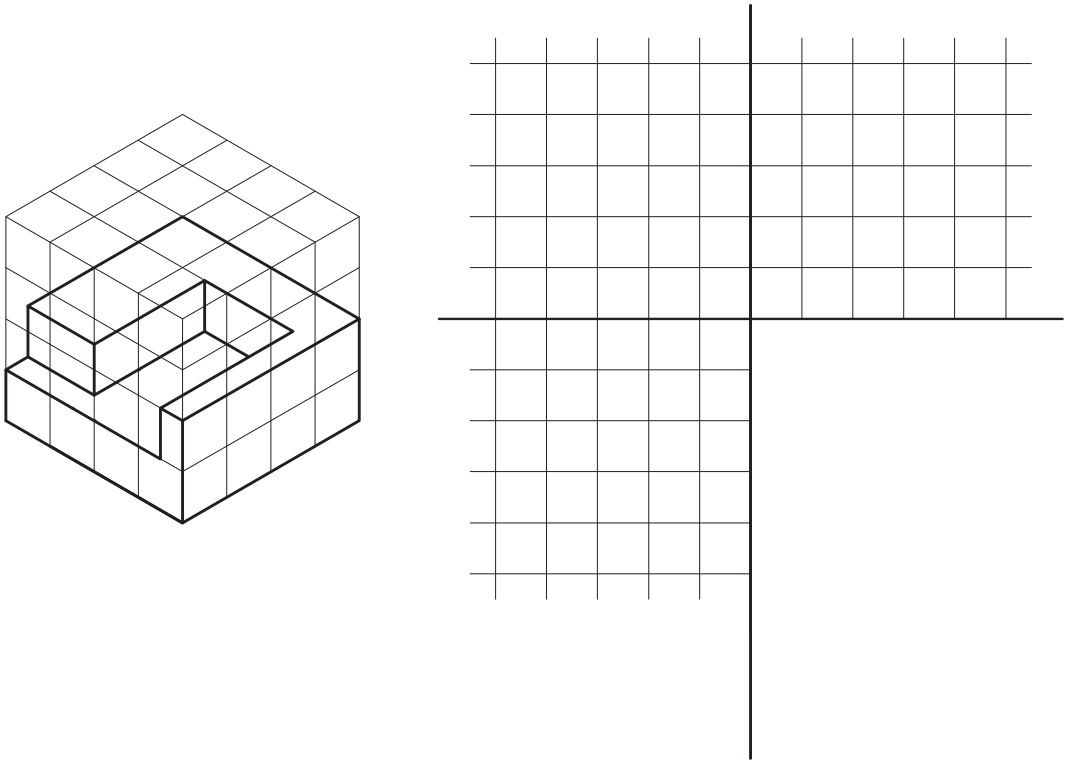

شکل ۵۳ــ۶

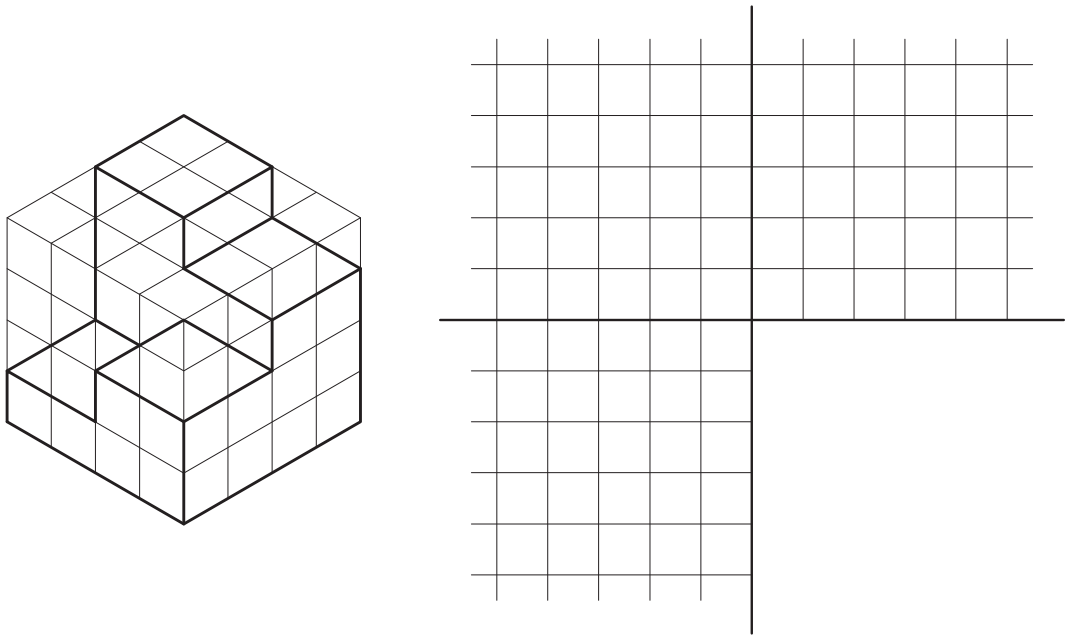

شکل ۵۴ــ۶

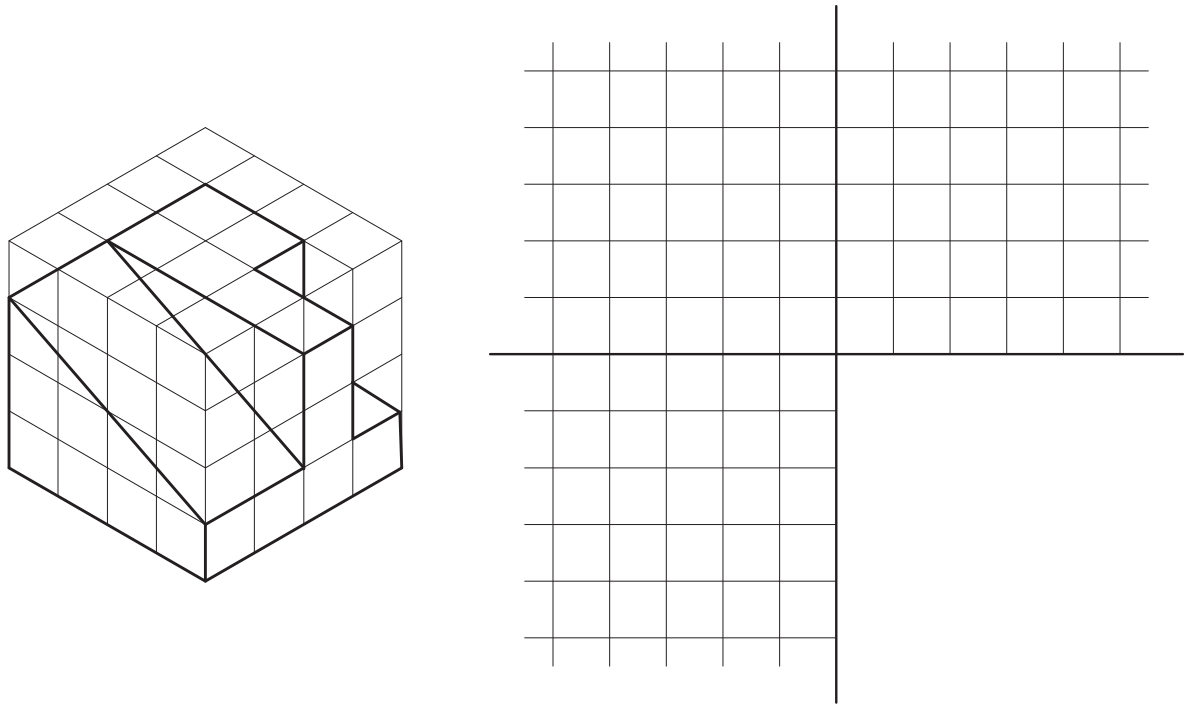

شکل ۵۵ــ۶

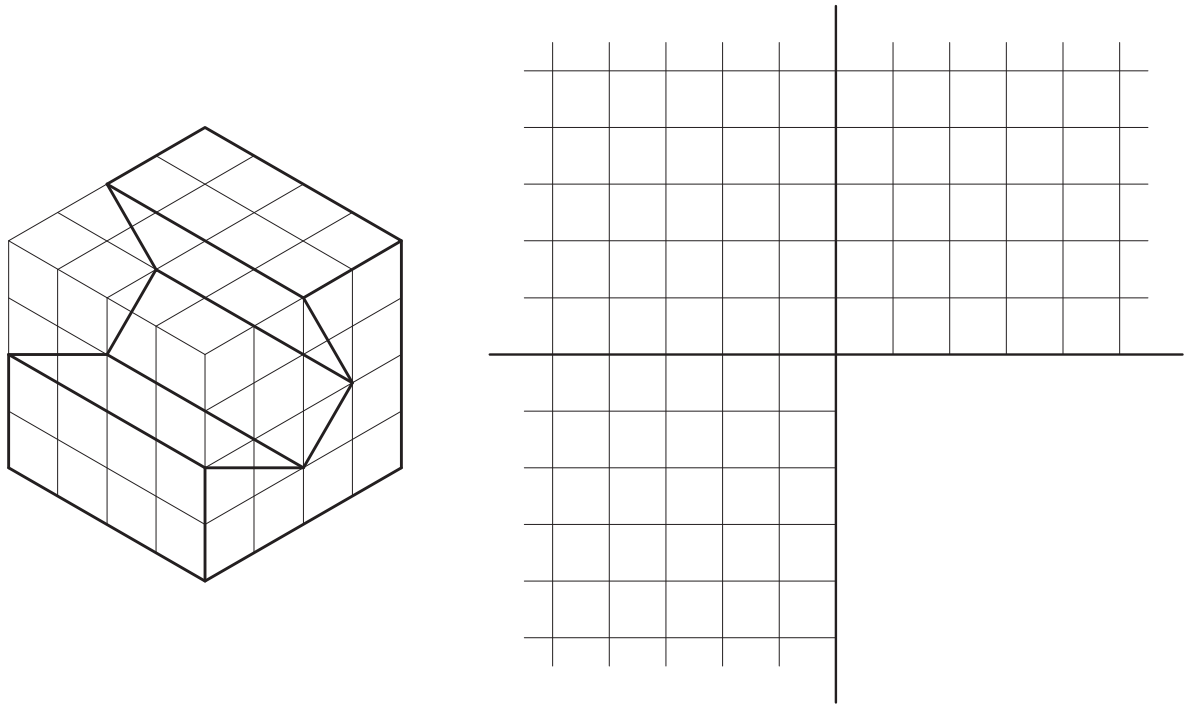

شکل ۵۶ــ۶

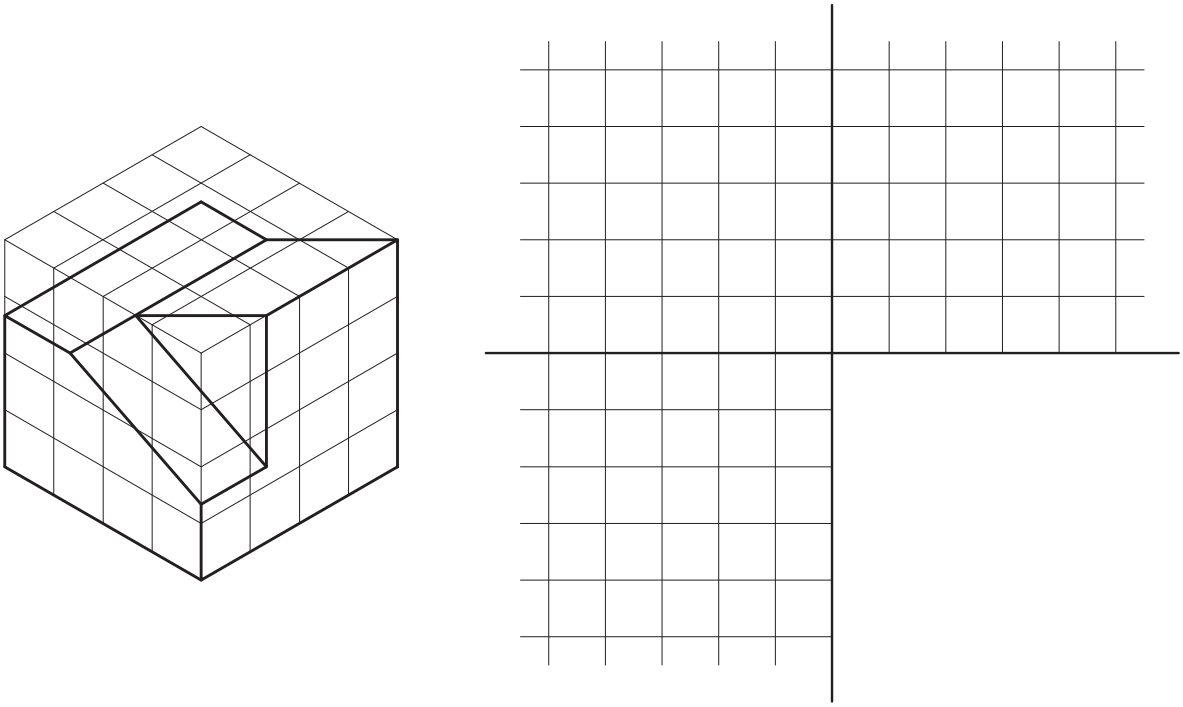

شکل ۵۷ــ۶

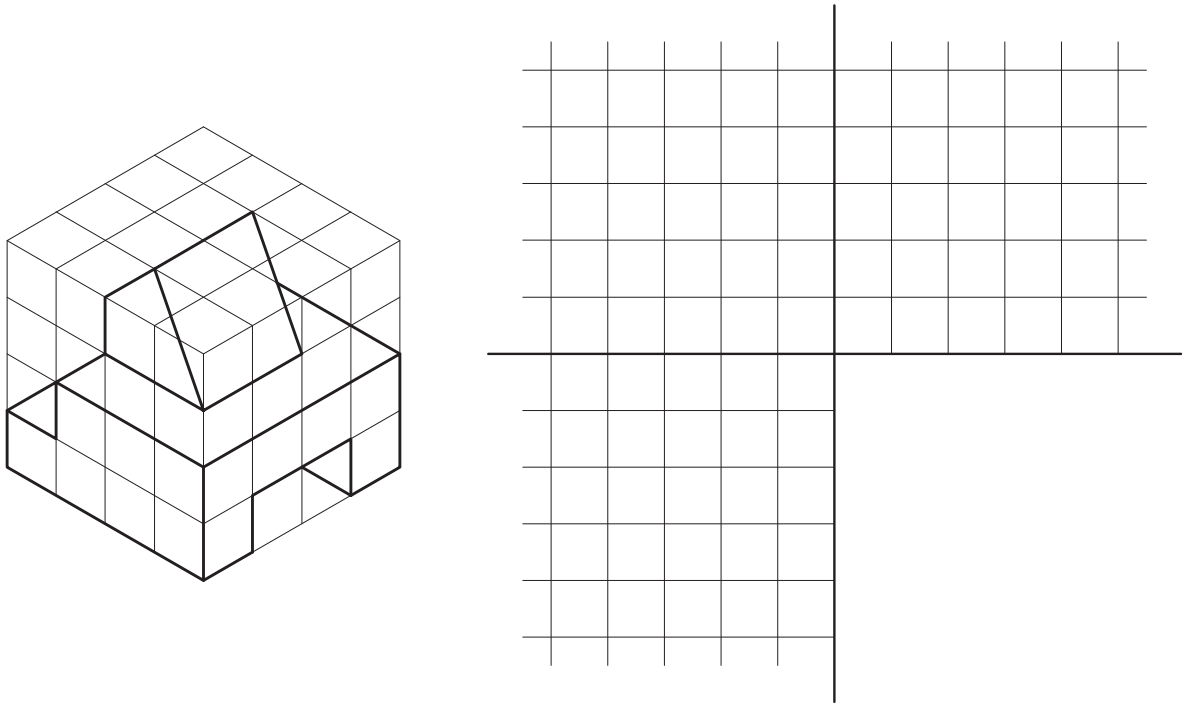

شکل ۵۸ــ۶

تمرین منزل : تصاویر دو بعدی احجام معرفی شده را در شکل‌های ۵۹ـ۶ تا ۷۰ـ ۶ رسم کنید.

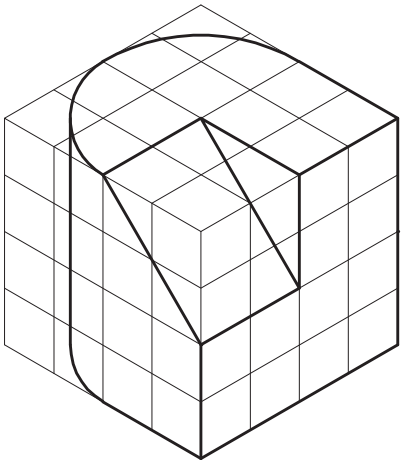

شکل ۵۹ـ۶

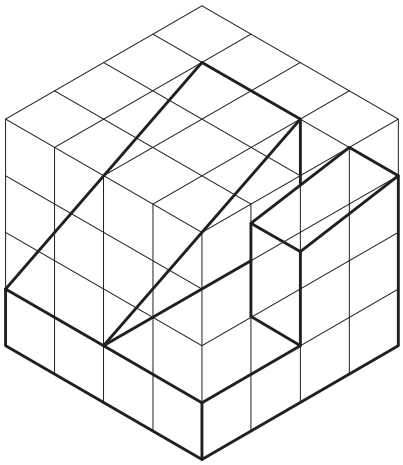

شکل ۶۰ـ۶

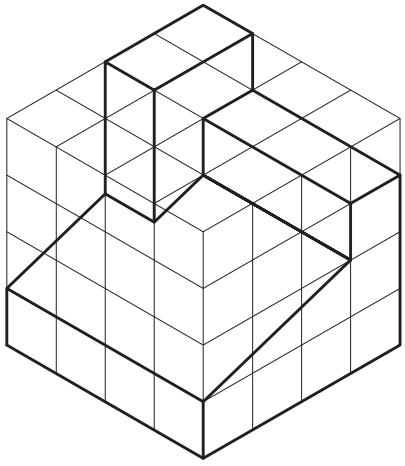

شکل ۶۱ـ۶

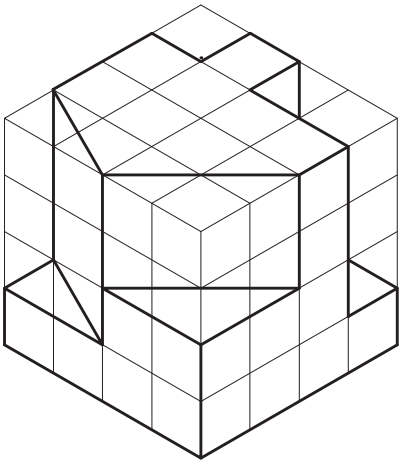

شکل ۶۲ـ۶

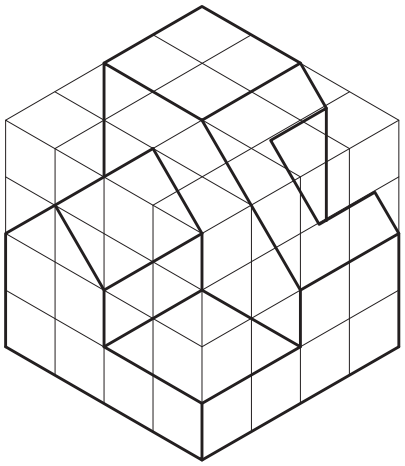

شکل ۶۳ـ۶

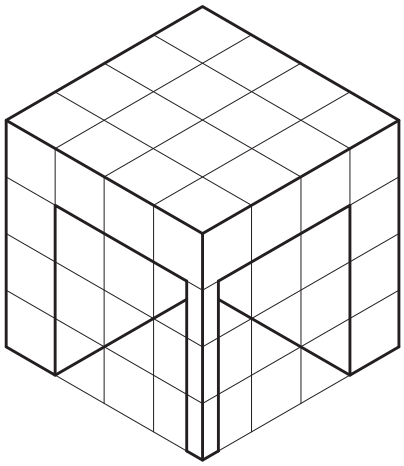

شکل ۶۴ـ۶

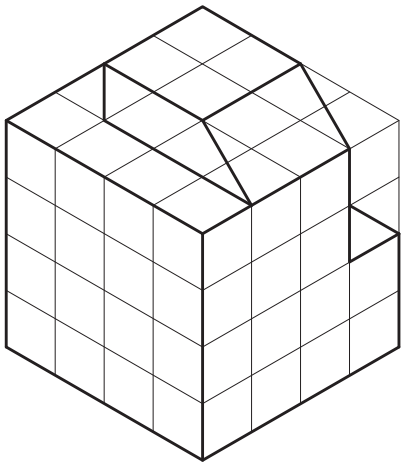

شکل ۶۵ــ۶

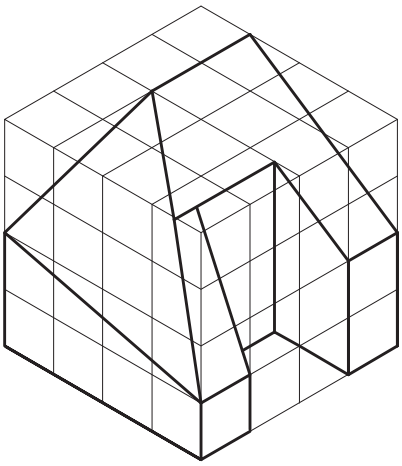

شکل ۶۶ــ۶

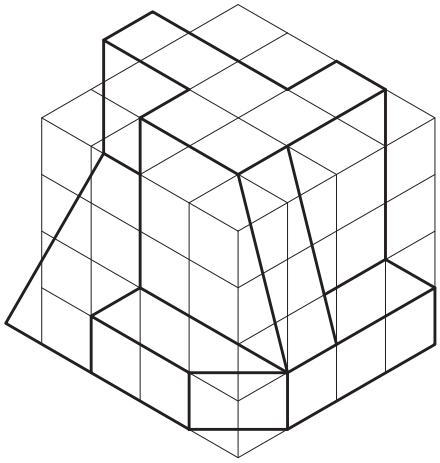

شکل ۶۷ــ۶

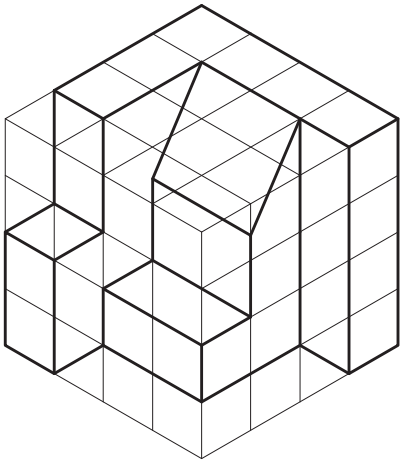

شکل ۶۸ــ۶

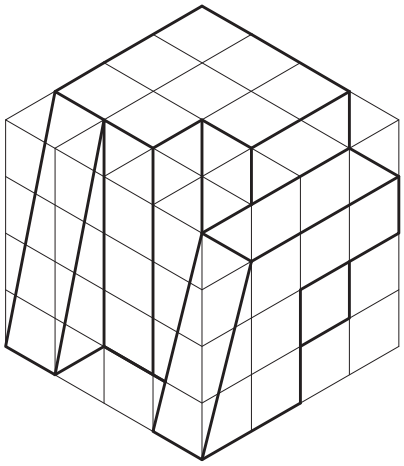

شکل ۶۹ــ۶

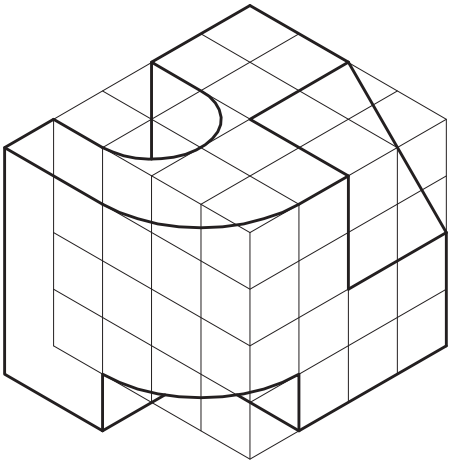

شکل ۷۰ــ۶